МИНИСТЕРСТВО СЕЛЬСКОГО ХОЗЯЙСТВА
РОССИЙСКОЙ ФЕДЕРАЦИИ

ФГБОУ ВО «Кубанский государственный
аграрный университет имени И. Т. Трубилина»

Архитектурно-строительный факультет

Кафедра строительных материалов и конструкций

КОМПЬЮТЕРНОЕ МОДЕЛИРОВАНИЕ

Методические указания
и задания к лабораторным работам
для студентов по направлению подготовки
08.03.01 Строительство

Краснодар
КубГАУ
2019

Составитель: Долженко Е. Н.

Компьютерное моделирование : метод. указания и задания к лабораторным работам / сост. Е. Н. Долженко. – Краснодар : КубГАУ, 2019. – 44 с.

Данные методические указания, предназначенные для студентов направления подготовки 08.03.01 Строительство, содержат необходимые сведения для выполнения лабораторных работ в программе AutoCAD. Приведен пример оформления и выполнения лабораторных работ по компьютерному моделированию, а также приведены варианты индивидуальных заданий.

Рассмотрено и одобрено методической комиссией архитектурно-строительного факультета Кубанского государственного аграрного университета, протокол № 2 от 22.10.2019.

Председатель
методической комиссии А. М. Блягоз

© Долженко Е. Н.,
составление, 2019
© ФГБОУ ВО «Кубанский
государственный аграрный
университет имени
И. Т. Трубилина», 2019

ВВЕДЕНИЕ

Целью освоения дисциплины «Компьютерное моделирование» является изучение основ проектирования, расчета и конструирования деталей и узлов с использованием стандартных средств автоматизации проектирования, подготовки проектной и рабочей технической документации, оформления законченных проектно-конструкторских работ.

Задачи

– развитие навыков проектирования и конструирования деталей и узлов с использованием стандартных средств автоматизации проектирования, подготовки проектной и рабочей технической документации, оформления законченных проектно-конструкторских работ.

В результате освоения дисциплины обучающийся готовится к видам деятельности, в соответствии с образовательным стандартом ФГОС ВО 08.03.01 «Строительство».

1 ОБЩИЕ НАСТРОЙКИ

Перед началом выполнения лабораторной работы необходимо настроить интерфейс программы AutoCAD, создать слои, настроить привязки.

Сохраняем файл (имя файла фамилия студента) на диске *D* в заранее созданную папку, в название которой присутствует текущий год и номер группы студента.

1.1 Настройка интерфейса программы AutoCAD

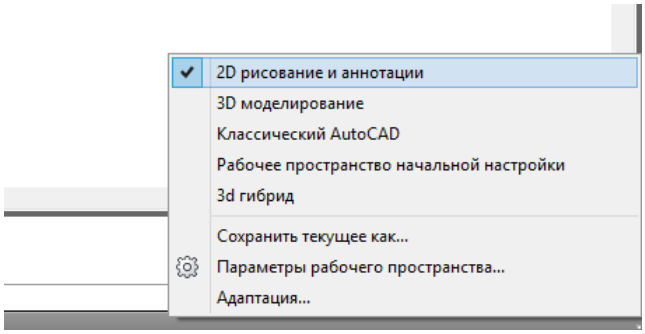

Рисунок 1.1 – Задание параметра *2D рисование и аннотации*

Необходимо задать параметр *2D рисование и аннотации*.

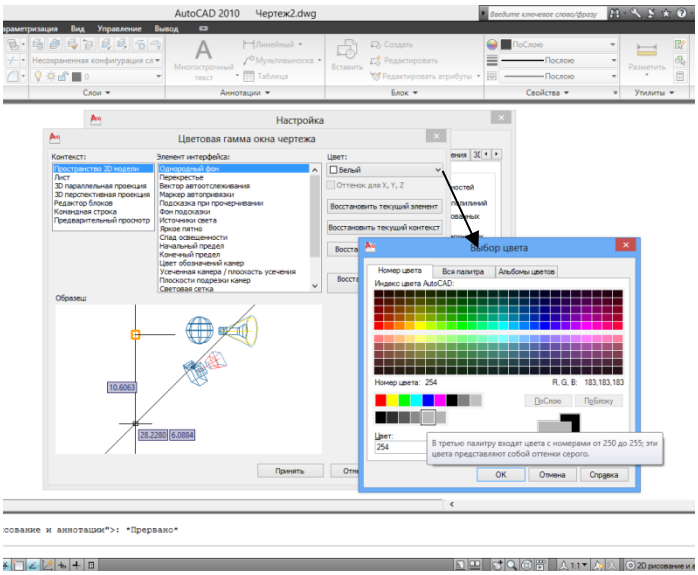

Рисунок 1.2 – Выбор цвета экрана

В главном меню выбрать *Параметры/Цвета.* В верхнем правом меню выбрать серый цвет.

Внизу экрана должны быть включены:

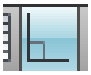 – режим «орто»;

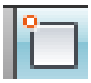 – объектная привязка.

1.2 Настройка объектной привязки

Нажимаем правой кнопкой на пиктограмме объектная привязка, выбираем *Настройка.*

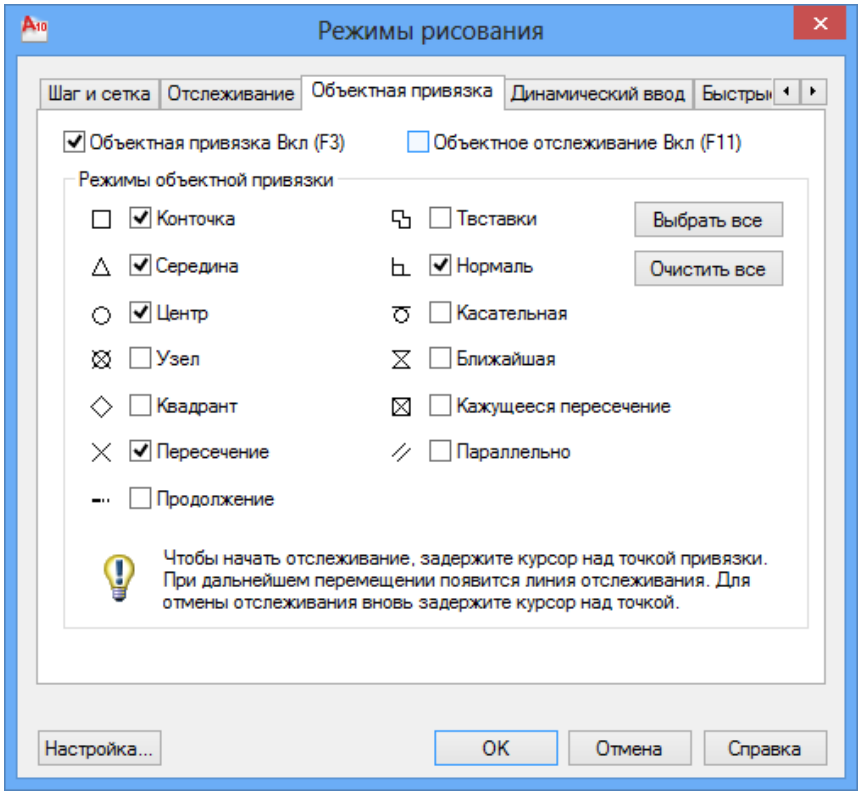

Рисунок 1.3 – Настройка необходимых постоянных привязок

Ставим галочки, показанные на рис. 1.3, остальные убираем.

1.3 Создание слоев

В блоке слои, выбираем *Свойства слоя.*

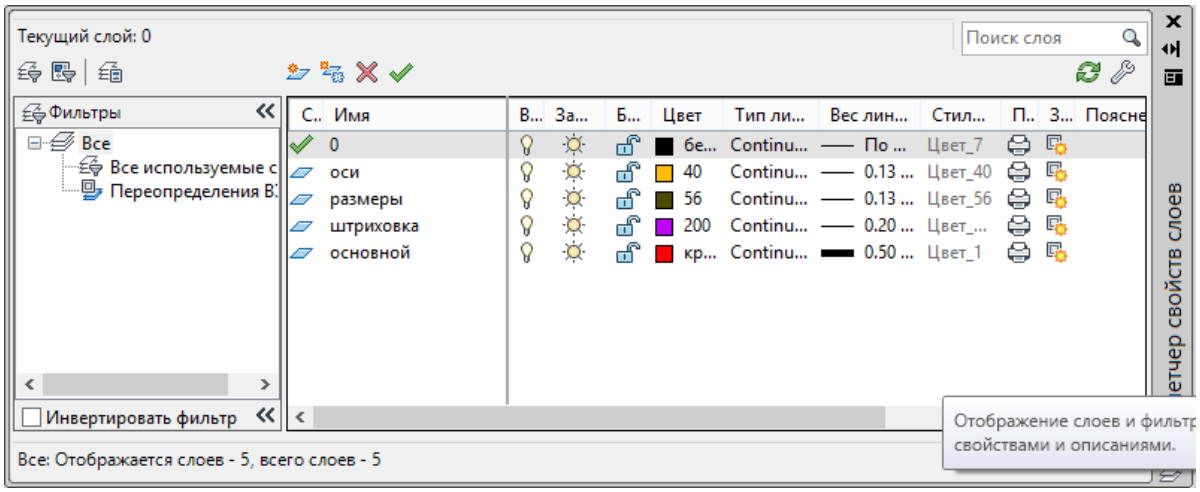

Рисунок 1.4 – Создание слоев

При помощи кнопки *Создать слой*, добавляем к уже существующему нулевому слою, необходимые слои, показанные на рис. 1.4.

Задаем каждому слою свои параметры:

– цвет (по желанию);

– вес линий:

оси – 0,13 мм;

основной – 0,50 мм;

штриховка – 0,20 мм;

размеры – 0,13 мм.

– слою *оси* задаем штрихпунктирный тип линий.

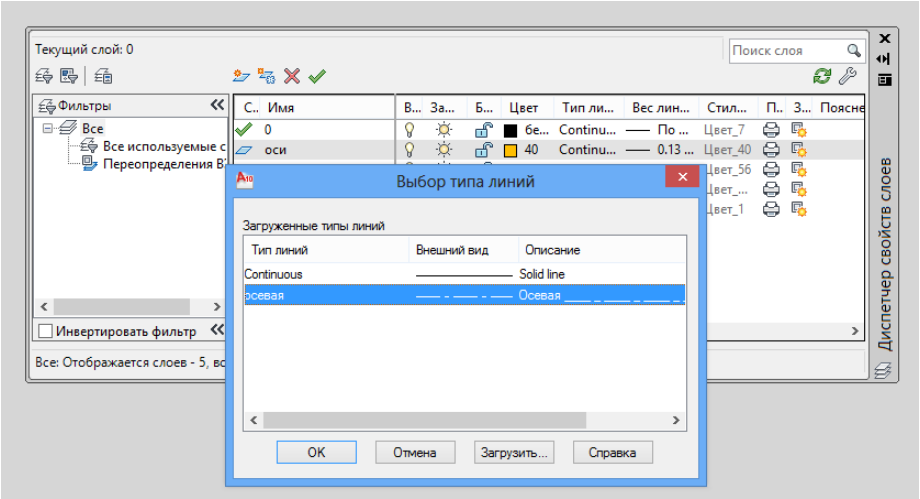

Рисунок 1.5 – Выбор типа линий

Нажимаем напротив слоя *оси* в колонке *тип линий* на *continuos*. Выбираем *Загрузить* и ищем *Осевая.* После выбора нужного типа линий, нажимаем *ОК.*

2 ПРИМЕР ВЫПОЛНЕНИЯ ЛАБОРАТОРНОЙ РАБОТЫ

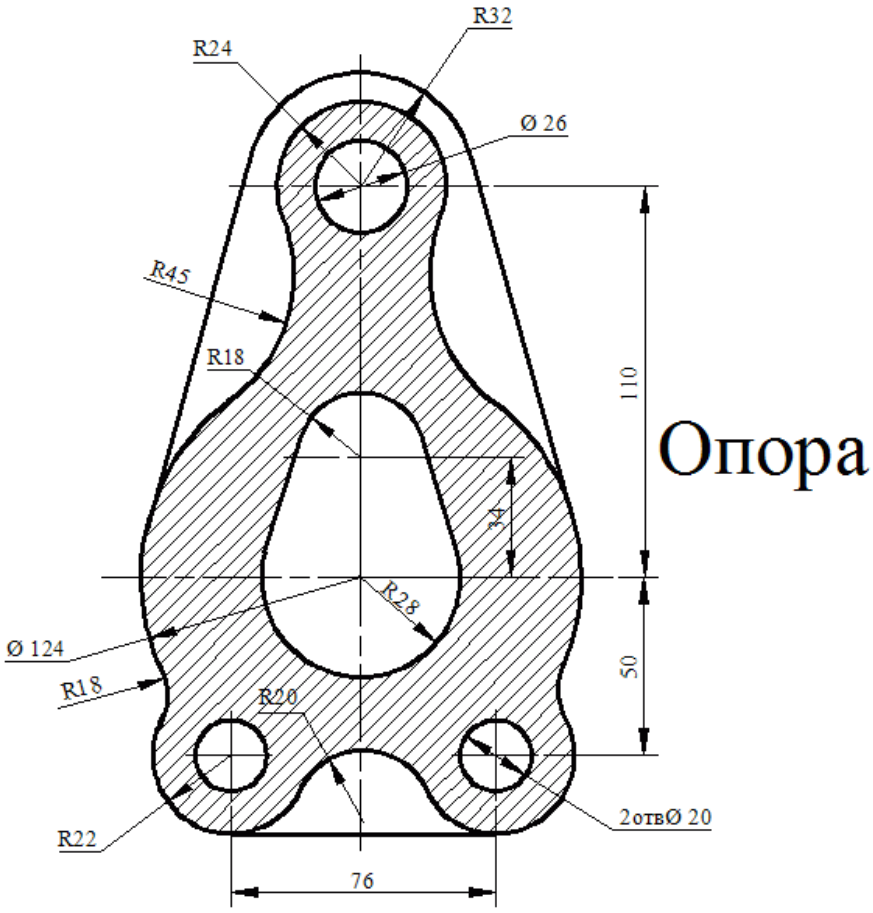

Рисунок 2.1 – Общий вариант

Изложим пошаговый алгоритм выполнения лабораторной работы на примере общего варианта (рис. 2.1).

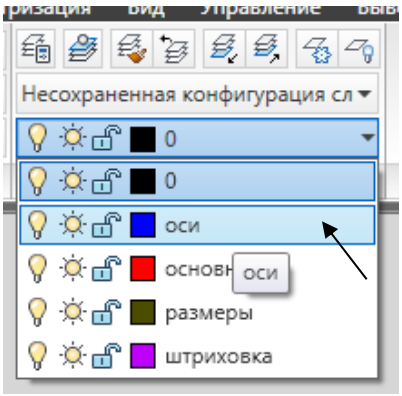

Рисунок 2.2 – Выбор слоя *Оси*

Шаг 1. Перейти на слой *Оси*. Для этого на панели *Слои* курсором раскрыть список слоев и выбрать слой *Оси*

Шаг 2. При помощи Команды *Отрезок* начертить вертикальный отрезок размером 250.

Нажать кнопку *Отрезок* на панели инструментов *Рисование*.

В командной строке появится подсказка *Первая точка*.

Первую точку выбрать левой кнопкой мыши произвольно на поле.

В командной строке появится подсказка *Следующая точка*.

При перемещении мыши за курсором будет тянуться так называемая «резиновая линия», начинающаяся в первой выбранной точке.

Тянем линию вниз и с клавиатуры набираем *250*.

Для завершения выполнения команды нажать правую кнопку мыши или клавишу ↵*Enter*.

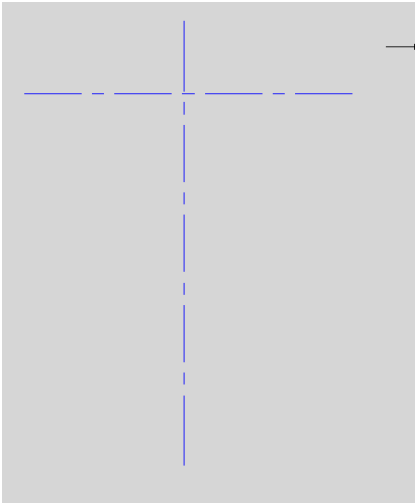

Рисунок 2.3 – Первые оси

Шаг 3. При помощи Команды *Отрезок* начертить горизонтальный отрезок произвольного размера в верхней части первого отрезка по двум точкам.

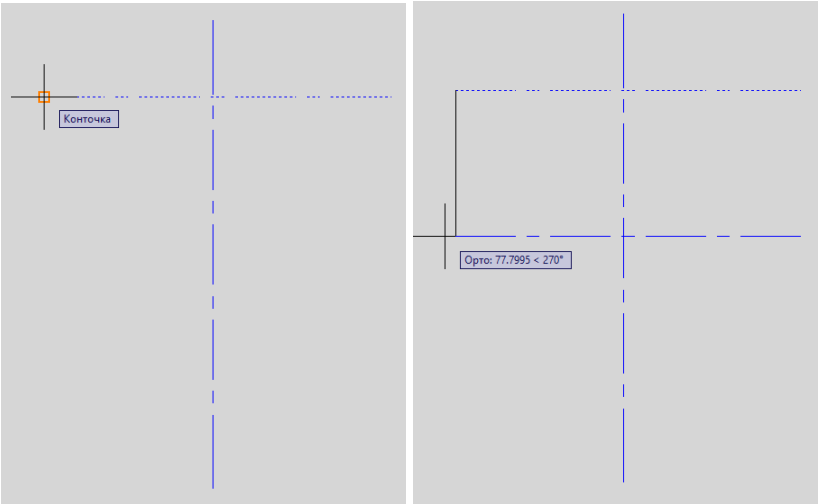

Рисунок 2.4 – Копирование осей

Шаг 4. При помощи команды *Копировать* скопировать горизонтальную ось вниз на расстояния, указанные на задании.

Нажать команду *Копировать* на панели *Редактирование.*

В командной строке появится подсказка *Выберите объекты*.

Нажать на горизонтальный отрезок и подтвердить выбор правой кнопкой мыши или *Enter*.

В командной строке появится подсказка *Базовая точка*.

Привязаться к привязке *Конточка* на копируемом отрезке.

В командной строке появится подсказка *Вторая точка*.

Указать направление и с клавиатуры забить нужное расстояние.

Получили 4 горизонтальные оси.

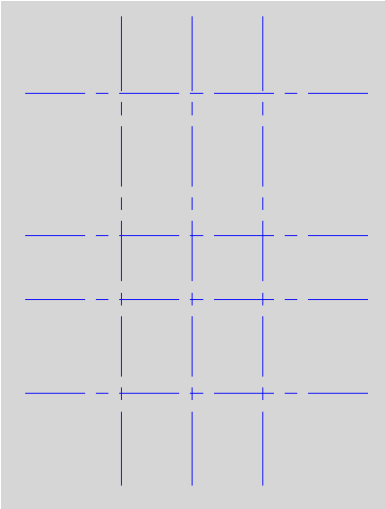

Рисунок 2.5 – Готовые оси

Шаг 5. Так же, как в 4 шаге, поступить с вертикальными осями.

Помимо копирования, можно воспользоваться командой смещения.

На панели *Редактировать* нажать на кнопку *Смещение.*

Указать расстояние смещения, выбрать объект смещения и направление.

Примечание: Если нужно скопировать наклонный отрезок или дугу, то используем только команду *Смещение.*

Шаг 6. Начертить все круги, в которых мы знаем, где находятся их центры и величины радиуса (диаметра).

Выбрать текущий слой *основной*.

На панели *Рисование* нажать команду *Круг*.

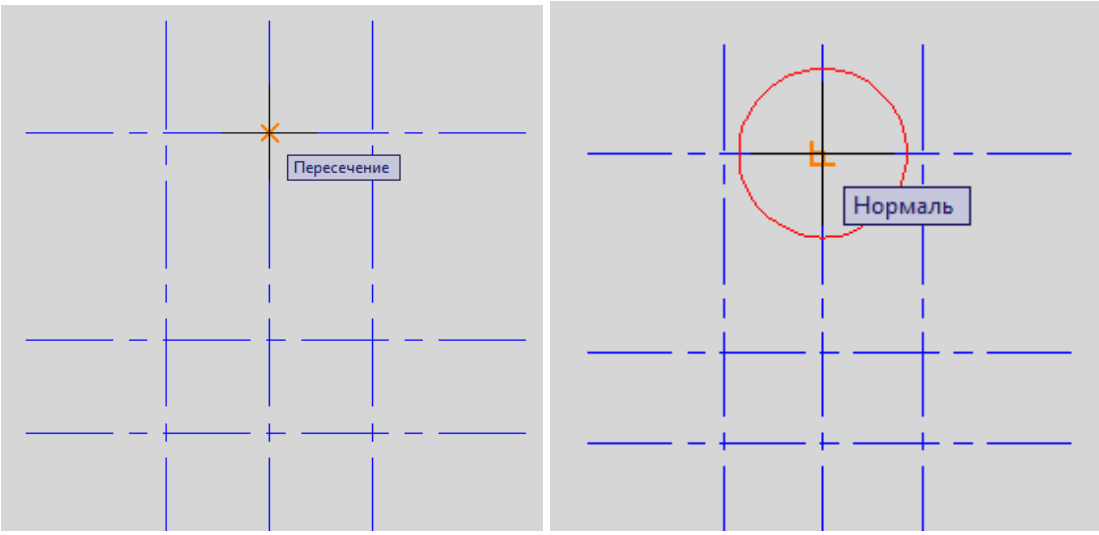

Рисунок 2.6 – Привязка центра круга

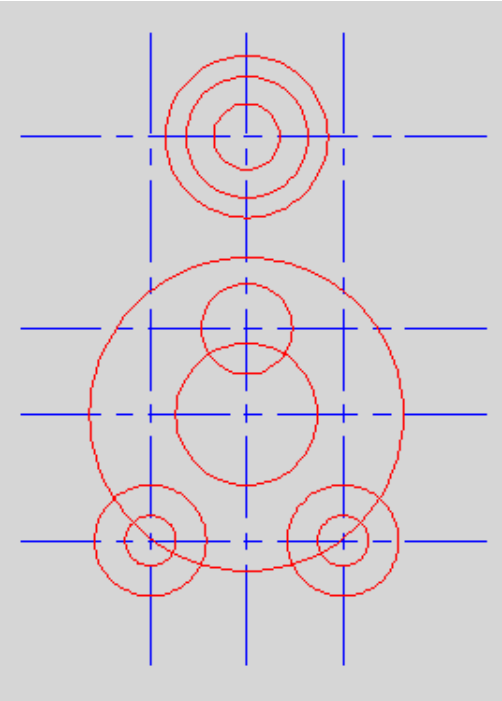

Рисунок 2.7 – Готовые круги

Навести на пересечение осей до появления привязки *Пересечение* или *Нормаль.*

Привязаться и ввести радиус круга.

Если на чертеже указан диаметр, то в выпадающем меню *Круг* выбрать команду *Центр, диаметр.* Или с клавиатуры ввести значение диаметра и «/2». Например: 26/2.

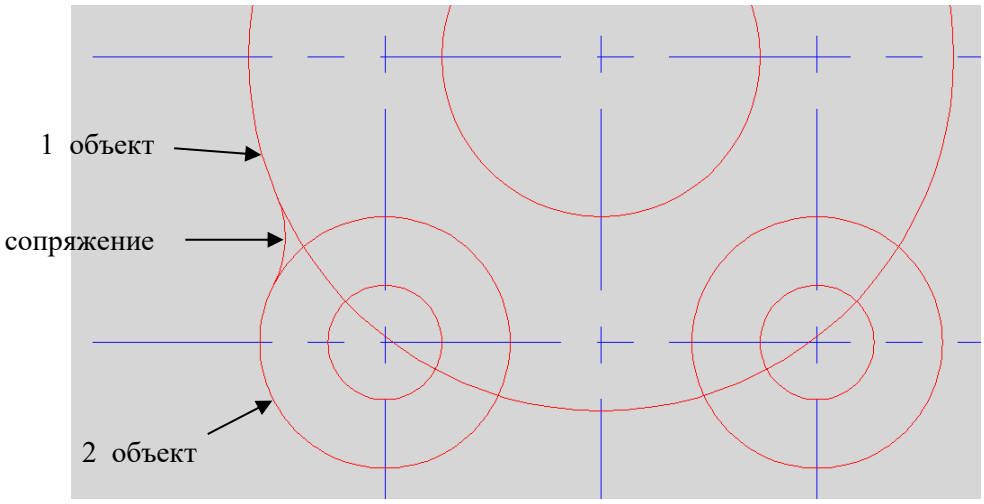

Рисунок 2.8 – Сопряжение радиусом 18

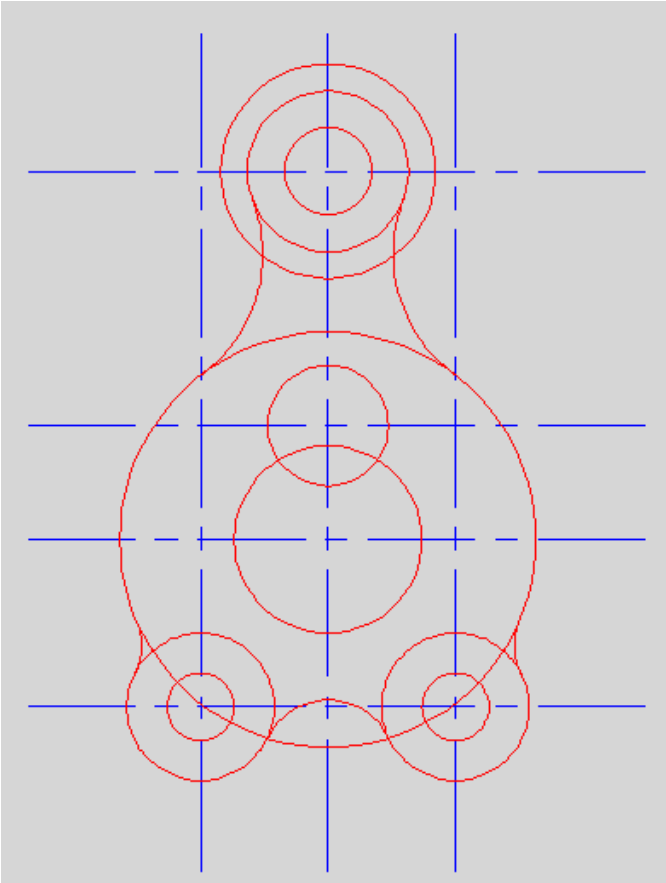

Рисунок 2.9 – Готовые сопряжения

Шаг 7. Выполнить сопряжения.

На панели *Редактировать* выбрать команду *Сопряжение*.

Перед выбором объекта необходимо задать радиус сопряжения, для этого в командной строке вводим «д», т. к. в квадратных скобках в слове раДиус буква Д выделена.

В командной строке появится запрос ввода радиуса.

Ввести значение радиуса и выбрать два объекта сопряжения.

Чтобы повторить последнюю команду нажать на клавишу пробел и выделить объекты с другой стороны детали (радиус сопряжения последний сохраняется).

Шаг 8. Выполнить касательные.

Выбрать команду отрезок.

Т. к. в постоянных привязках мы не ставили галочку на привязке *Касательная*, то воспользуемся временной привязкой.

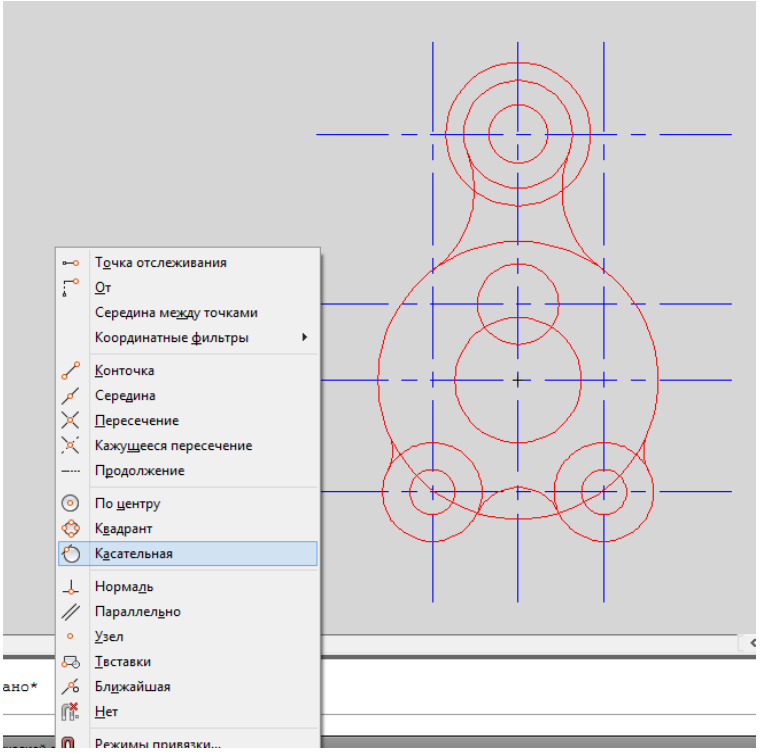

Рисунок 2.10 – Выбор временной привязки

С зажатой клавишей *CTRL* на клавиатуре нажать правую кнопку мыши и в выпавшем меню выбрать *Касательная.*

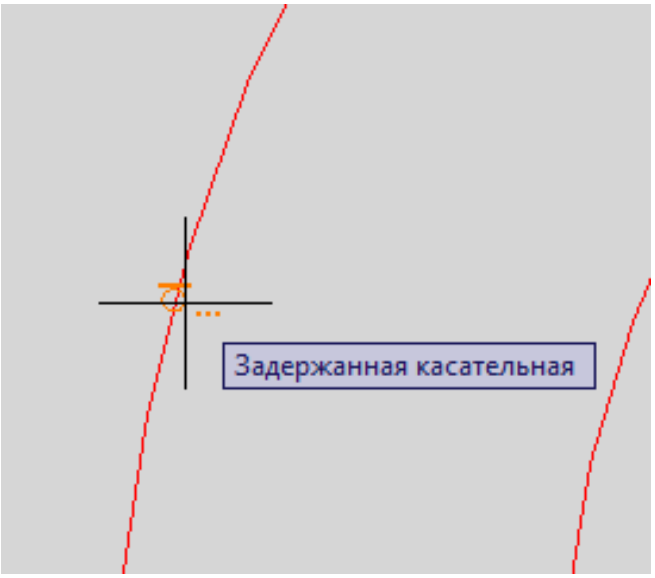

Рисунок 2.11 – Привязка касательная

Навести на объект, появится значок привязки *Касательная*, привязаться, т. е. нажать левой кнопкой мыши на нужный объект. Со вторым объектом повторить действия с привязкой.

Сделать только с одной стороны детали.

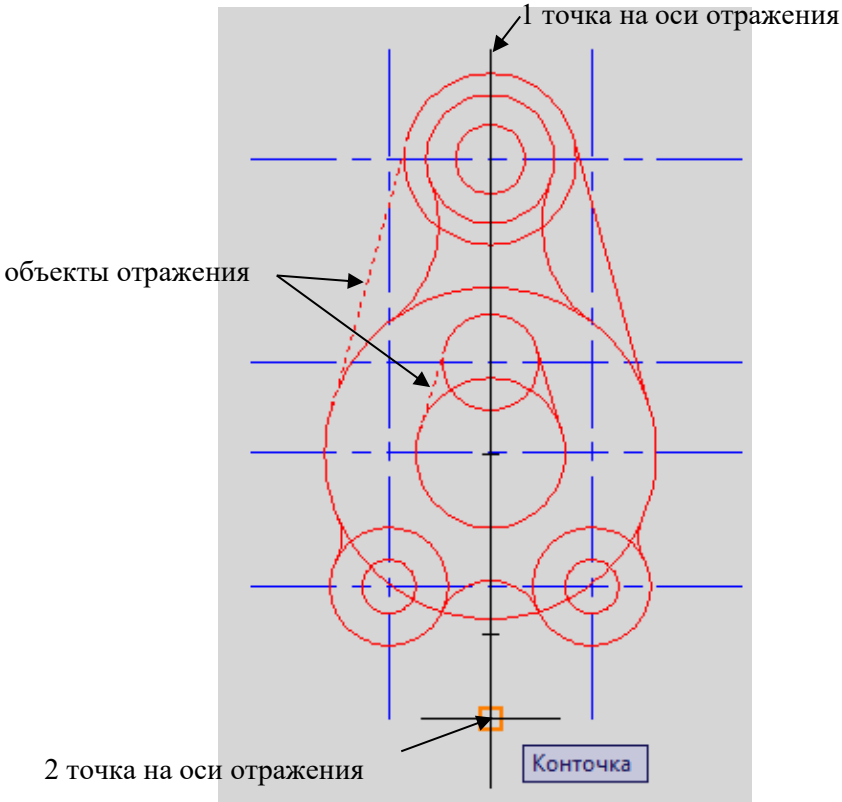

Рисунок 2.12 – Зеркальное отражение касательных

Шаг 9. Так как у нас деталь симметричная, воспользуемся командой *Зеркало.*

В панели *Редактировать* нажать на кнопку *Зеркало*.

Выбрать объекты для зеркального отражения, подтвердить и выбрать две любые точки, принадлежащие оси отражения. В конце подтвердить клавишей *Enter*.

Шаг 10. Убедившись, что все объекты построены, обрезать ненужные части.

В панели *Редактировать* выбрать команду *Обрезать.*

Выбрать объекты, между которыми находится ненужная часть. Подтвердить клавишей *Enter* и нажать на тот объект, который обрезаем.

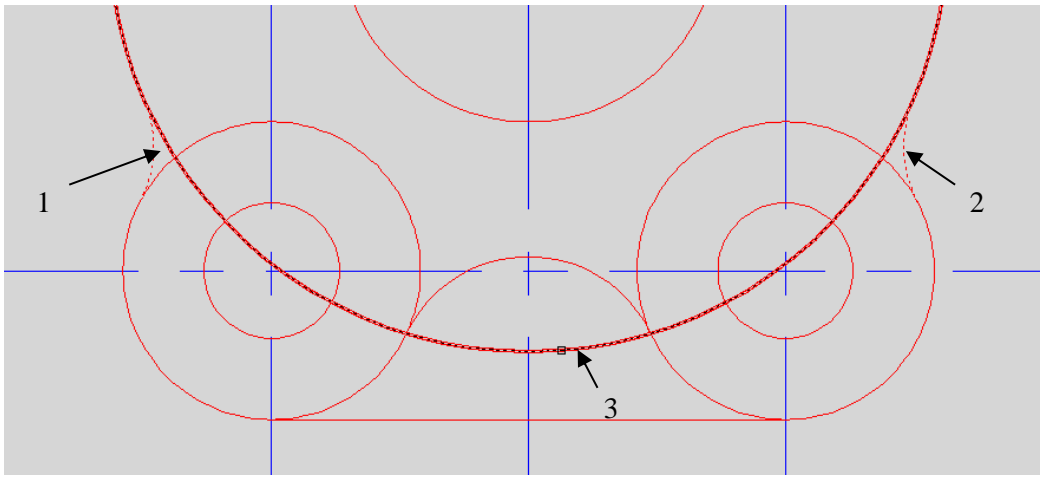

Рисунок 2.13 – Обрезка объектов

Например, на рис. 2.13 показано, как обрезать большой круг между двумя сопряжениями. *1*, *2* – между чем обрезаем, *3* – что обрезаем.

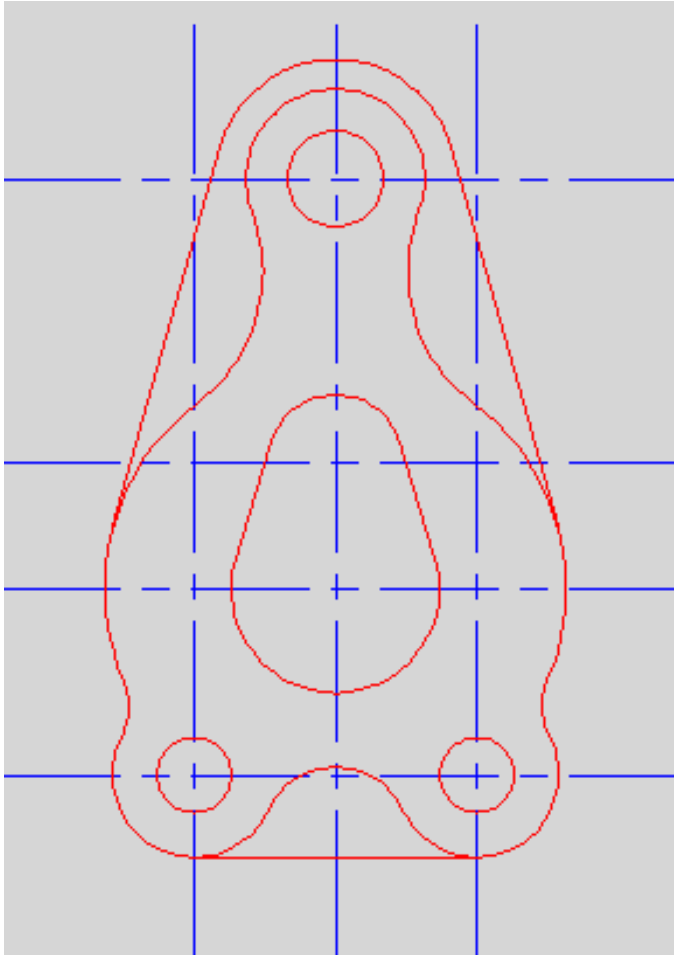

Рисунок 2.14 – Готовая обрезка

Шаг 11. Проставить размеры.

Выбрать текущий слой *Размеры*.

На панели *Аннотации* выбрать кнопку *Линейный*.

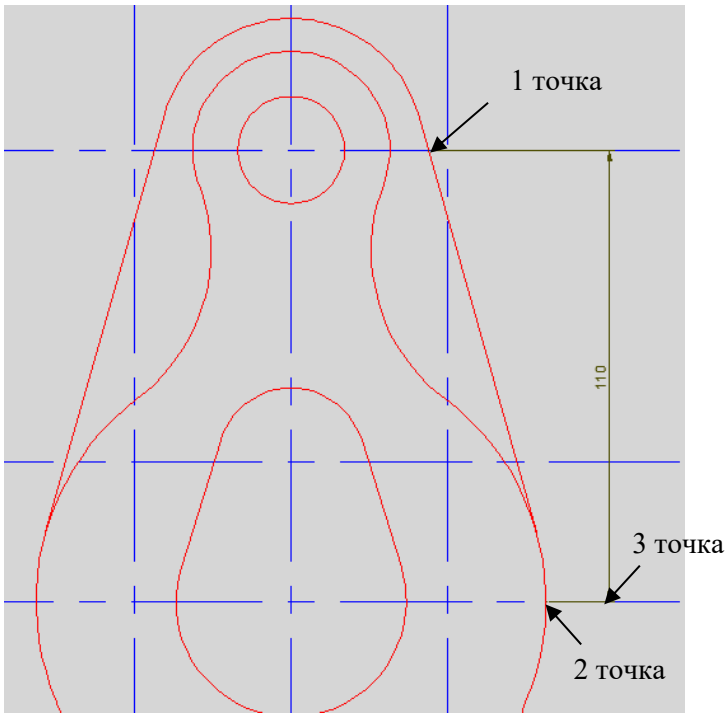

Рисунок 2.15 – Расстановка линейных размеров

Указать, между какими двумя точками необходимо проставить размер (пересечение детали и осей, 1 и 2 точка, рис. 2.15) и точку фиксации (3 точка, рис. 2.15).

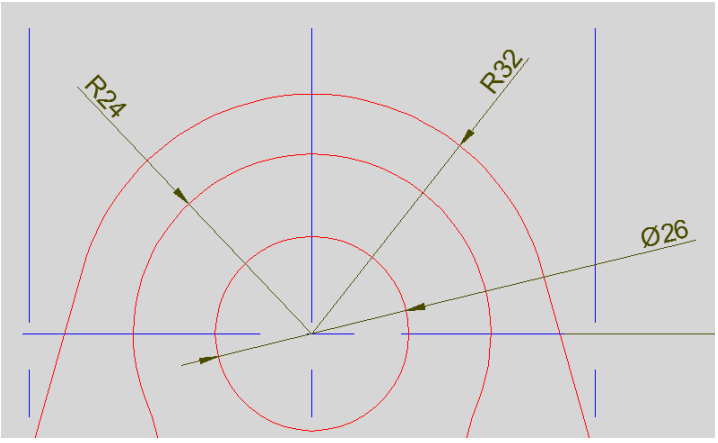

Рисунок 2.16 – Расстановка радиусов/диаметров

Для простановки радиусов/диаметров, в выпадающем меню *Линейный* выбрать *Радиус* или *Диаметр* и указать на круг или сопряжение, зафиксировать.

Для того, чтобы размеры были на полочках, как в задании, нужно настроить размерный стиль.

В выпадающем меню *Аннотации* выбрать кнопку *Размерный стиль*.

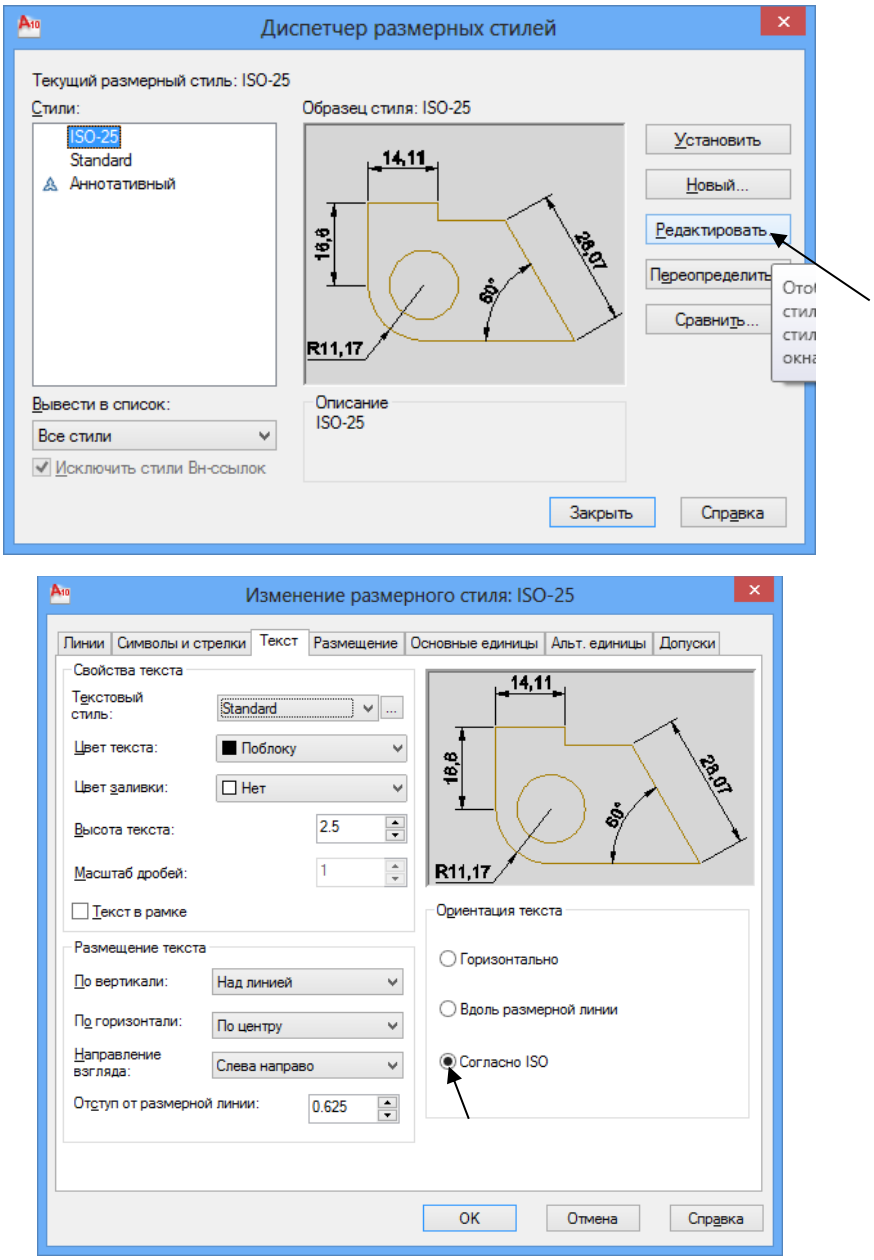

Рисунок 2.17 – Редактирование размерного стиля

Нажать кнопку *Редактировать*. В закладке *Текст* поставить *Согласно ISO*

Шаг 12. Штриховка.

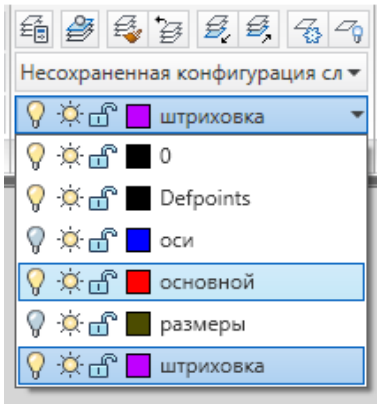

Рисунок 2.18 – Подготовка к штриховке

Зайти в выпадающее меню слоев. Сделать текущий слой *Штриховка.*

Здесь же отключить слои *Размеры* и *Оси*, т. е. пиктограмма «лампочка».

В панели *Рисование* выбрать команду *Штриховка.*

Выбрать нужную структуру штриховки и указать точку внутри детали, в той части, где имеется штриховка.

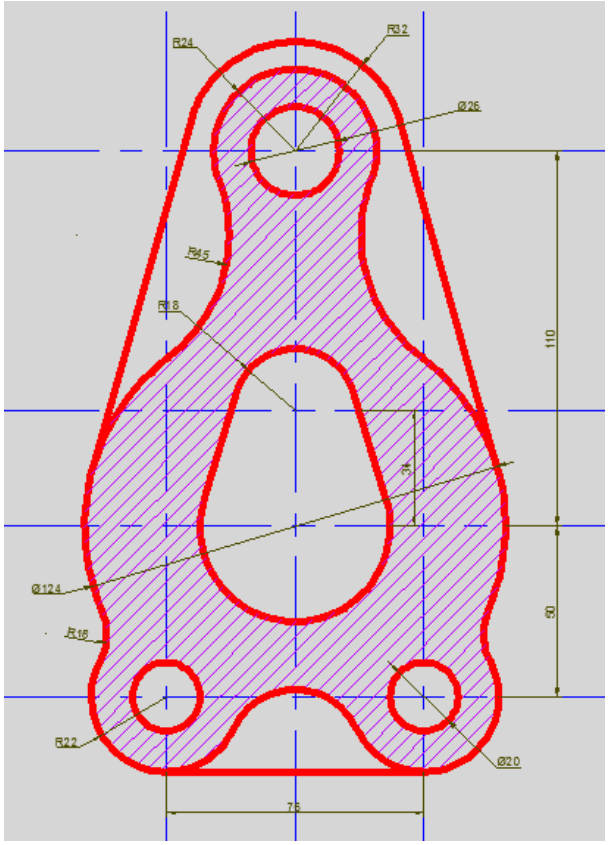

Рисунок 2.19 – Готовая деталь

Включить все слои и для наглядности под командной строкой включить кнопку *Отображение линий в соответствии с весами.* Деталь готова.

3 ВАРИАНТЫ ЗАДАНИЙ НА ЛАБОРАТОРНЫЕ РАБОТЫ

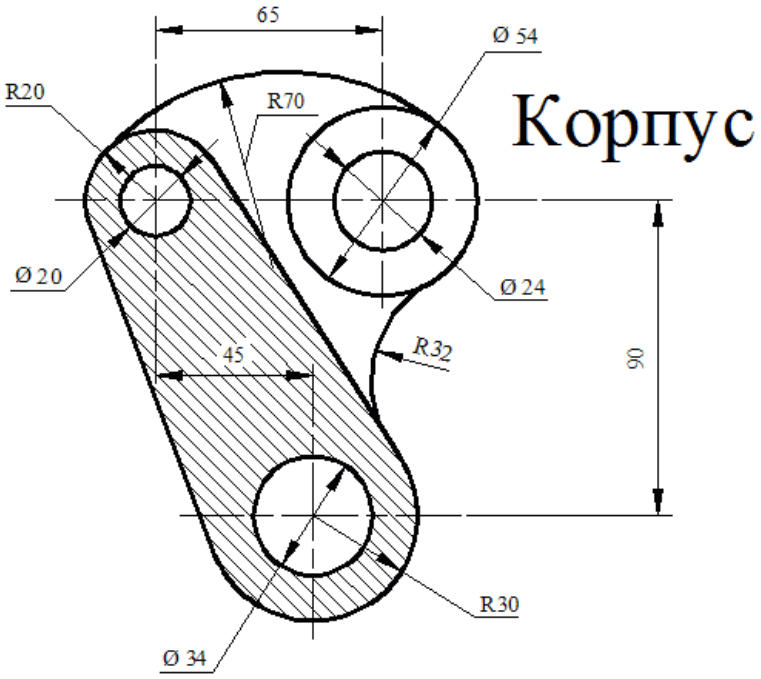

Вариант 1.

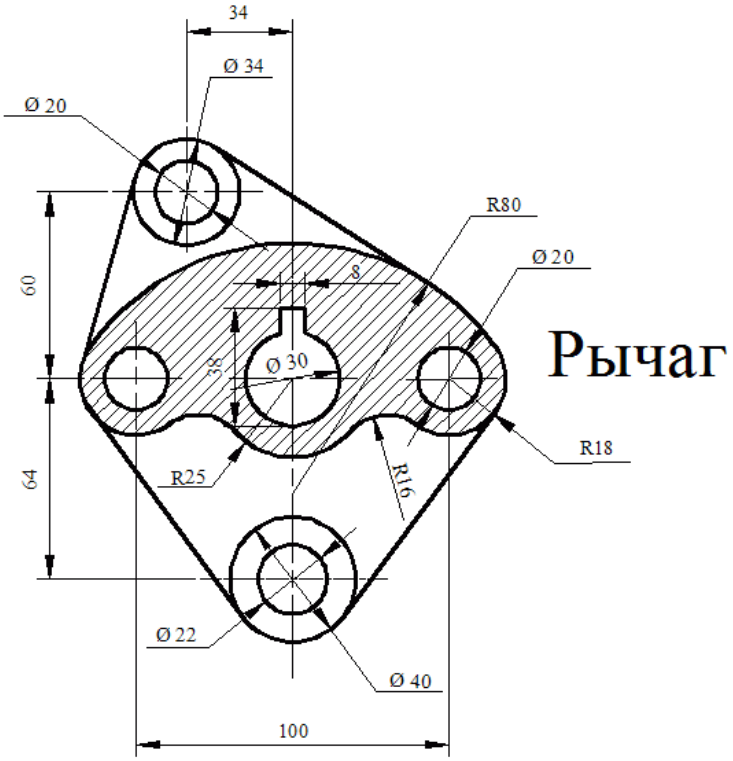

Вариант 2.

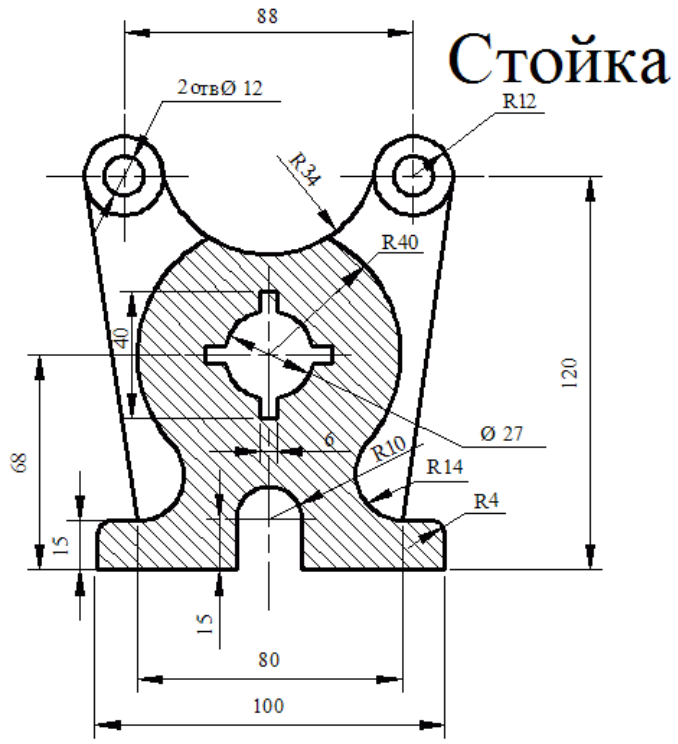

Вариант 3.

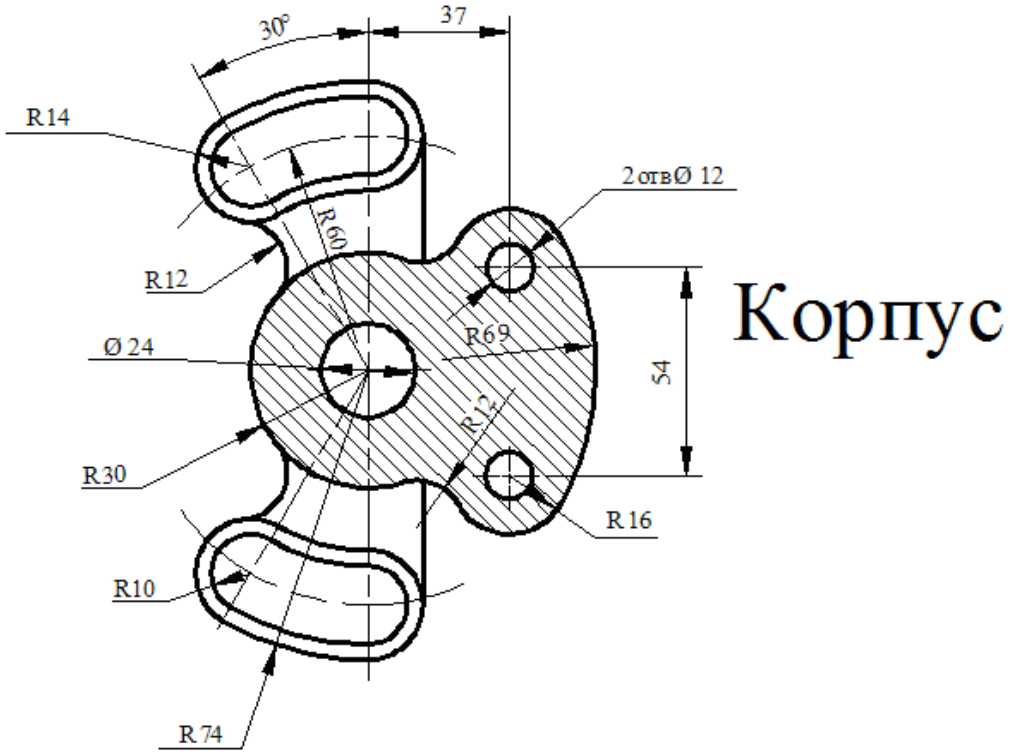

Вариант 4.

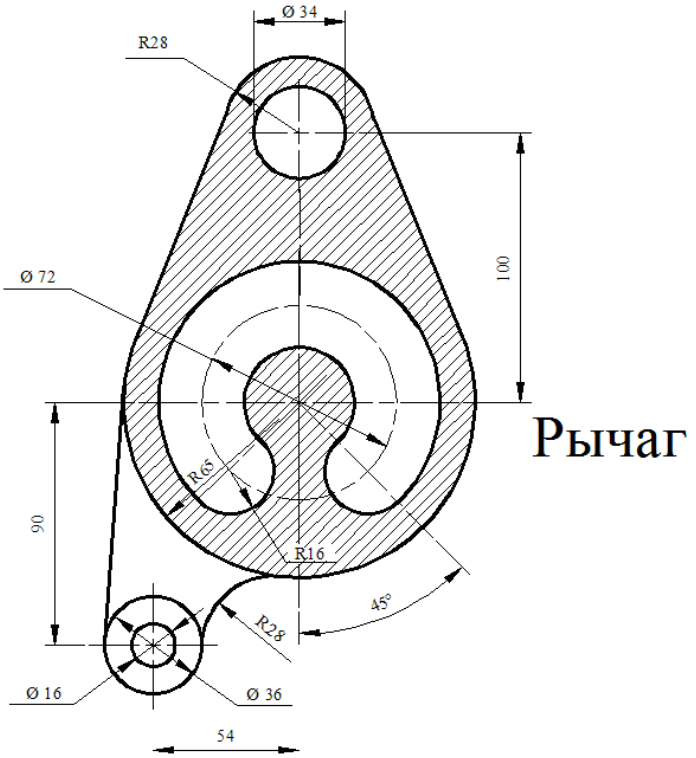

Вариант 5.

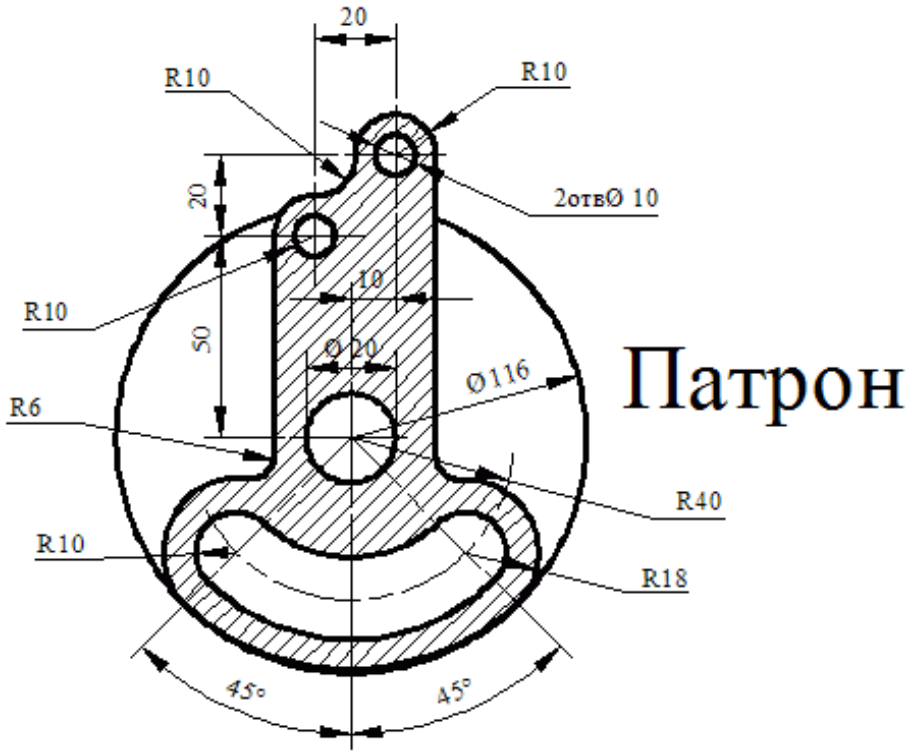

Вариант 6.

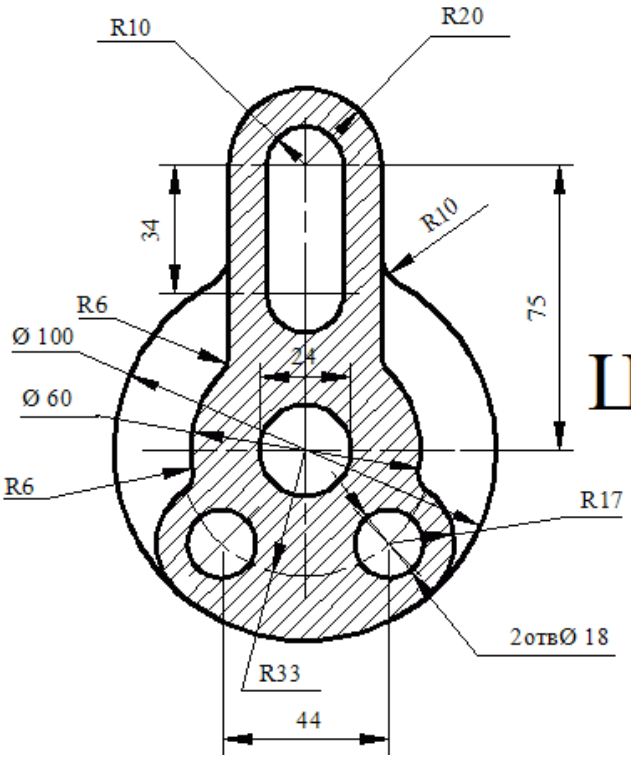

Цилиндр

Вариант 7.

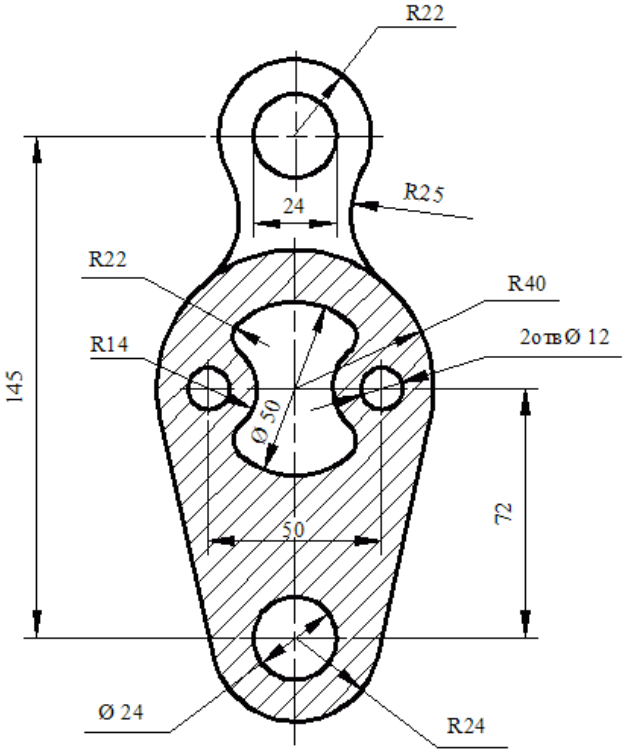

Подвеска

Вариант 8.

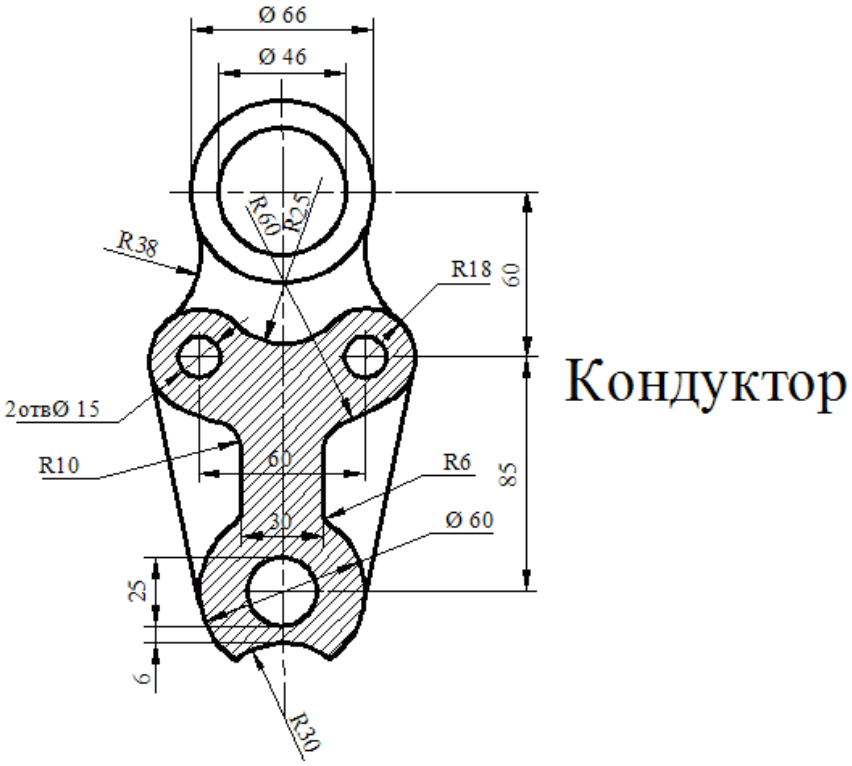

Вариант 9.

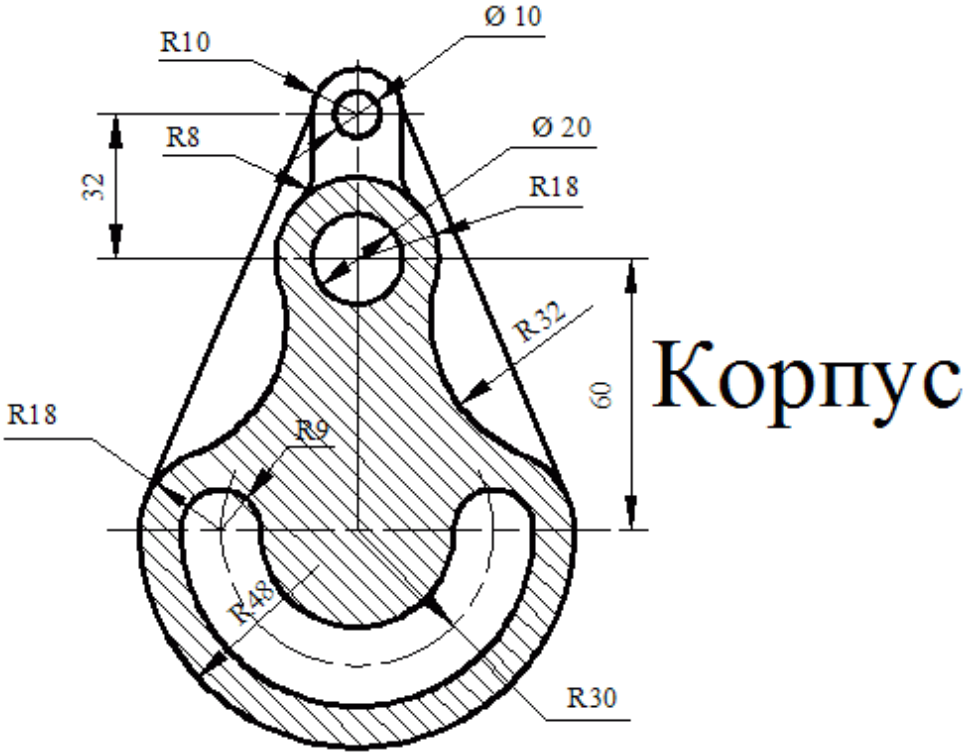

Вариант 10.

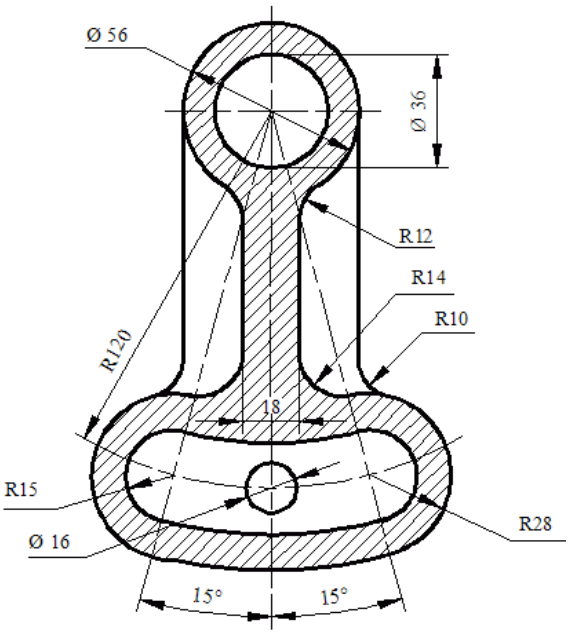

Корпус

Вариант 11.

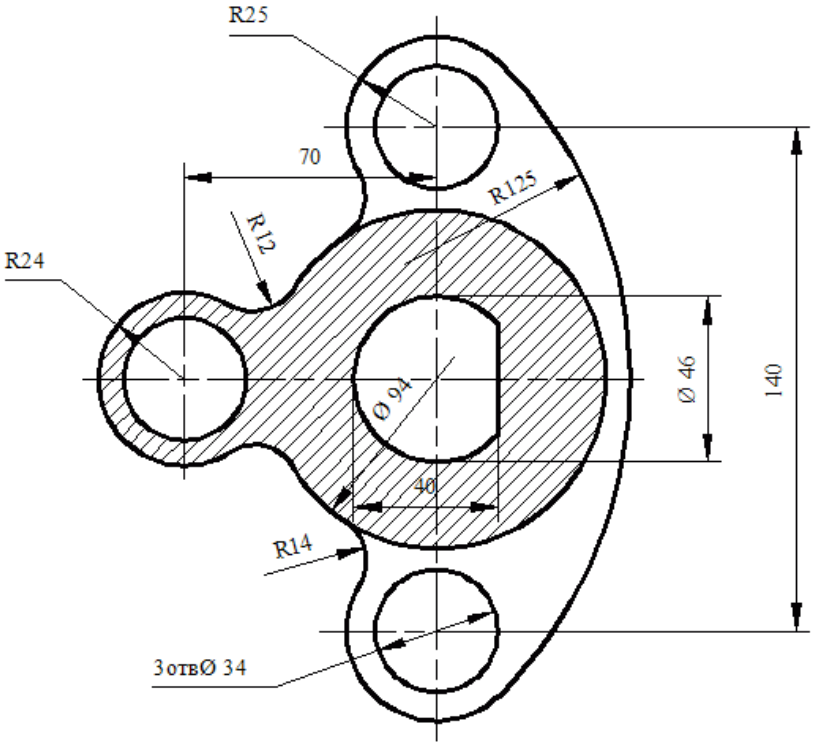

Ушко

Вариант 12.

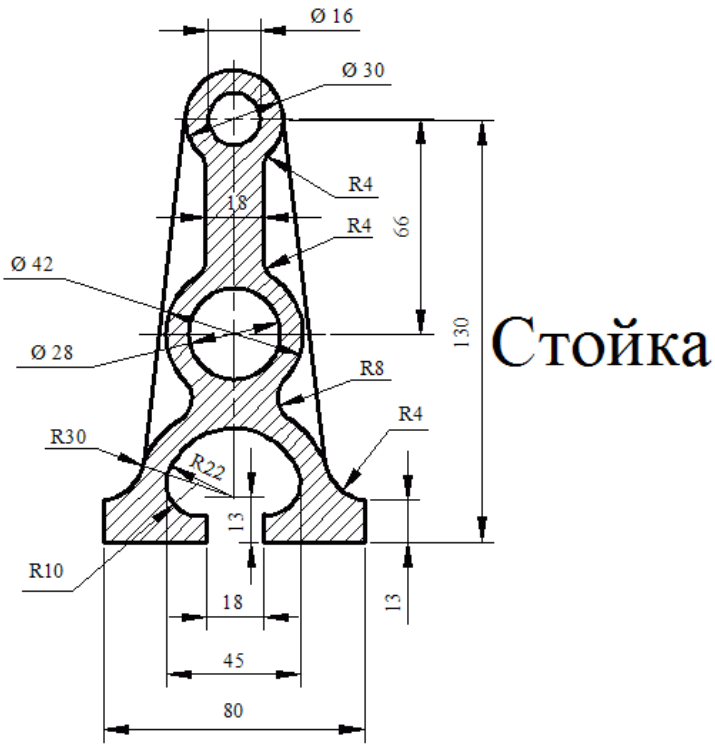

Вариант 13.

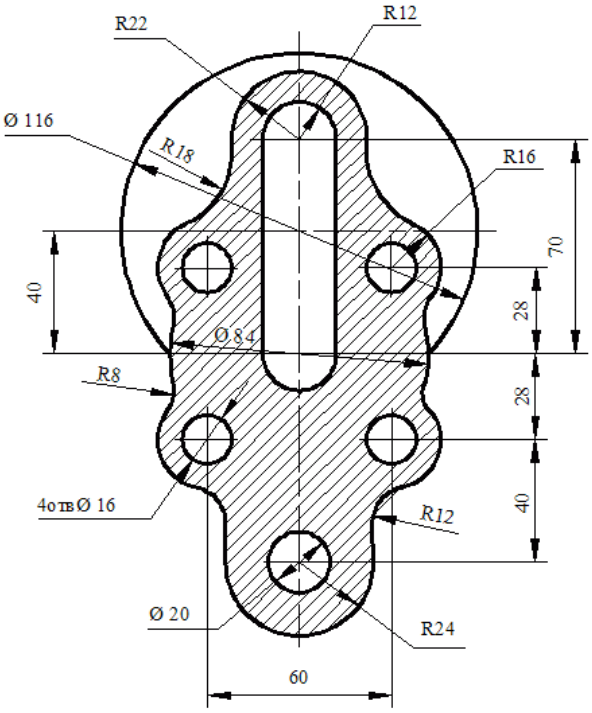

Крышка

Вариант 14.

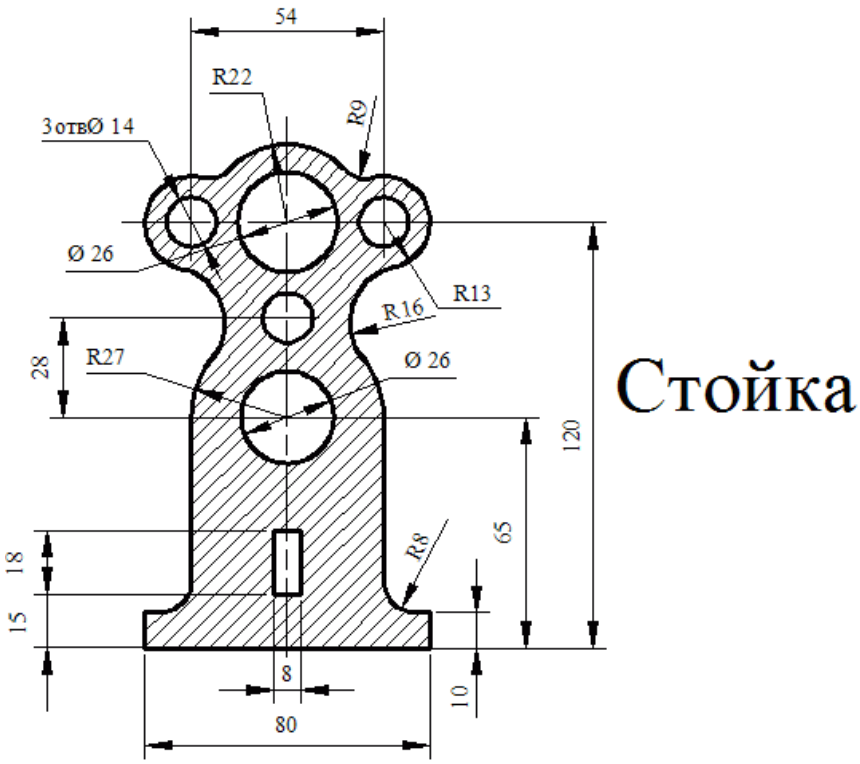

Вариант 15.

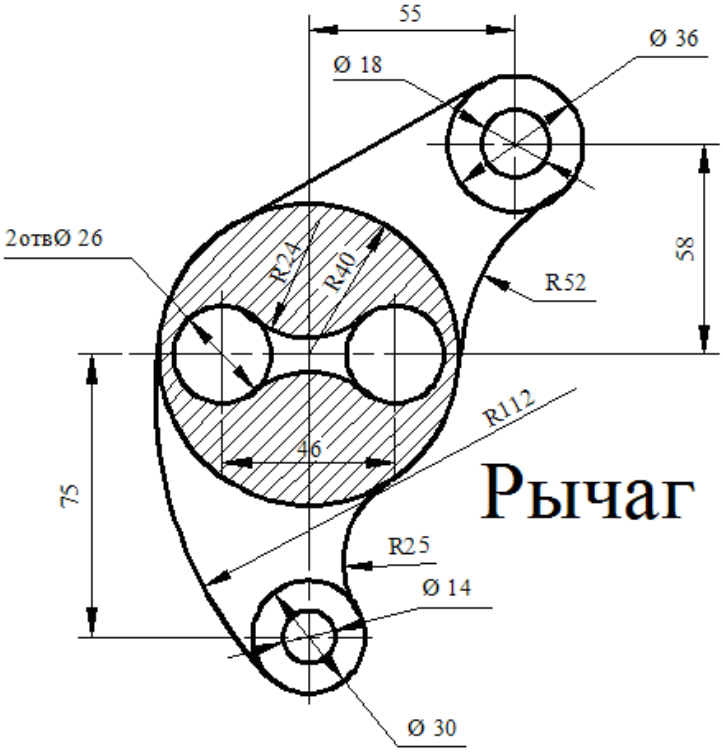

Вариант 16.

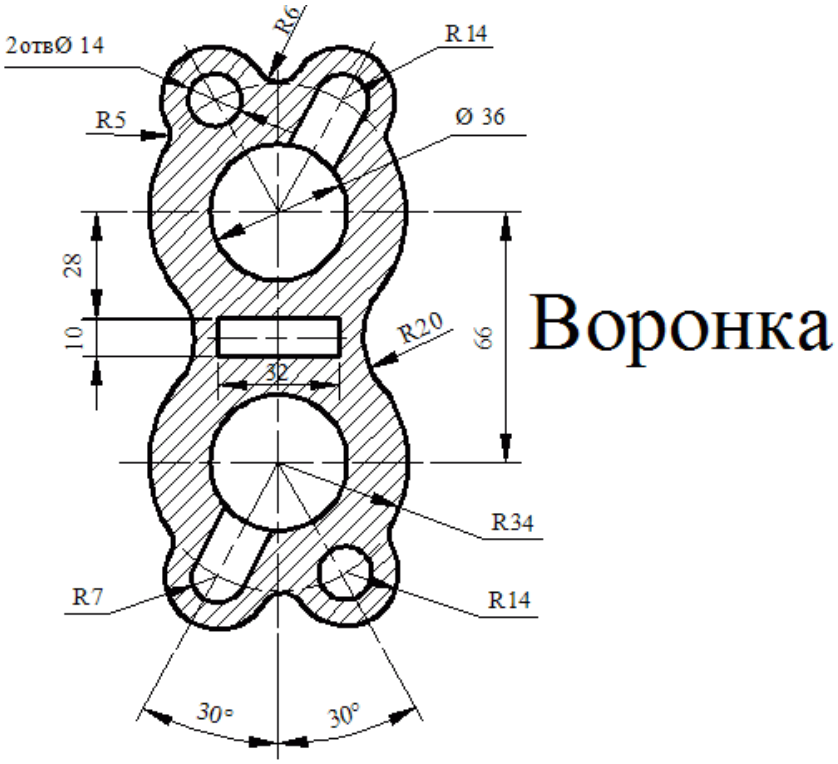

Вариант 17.

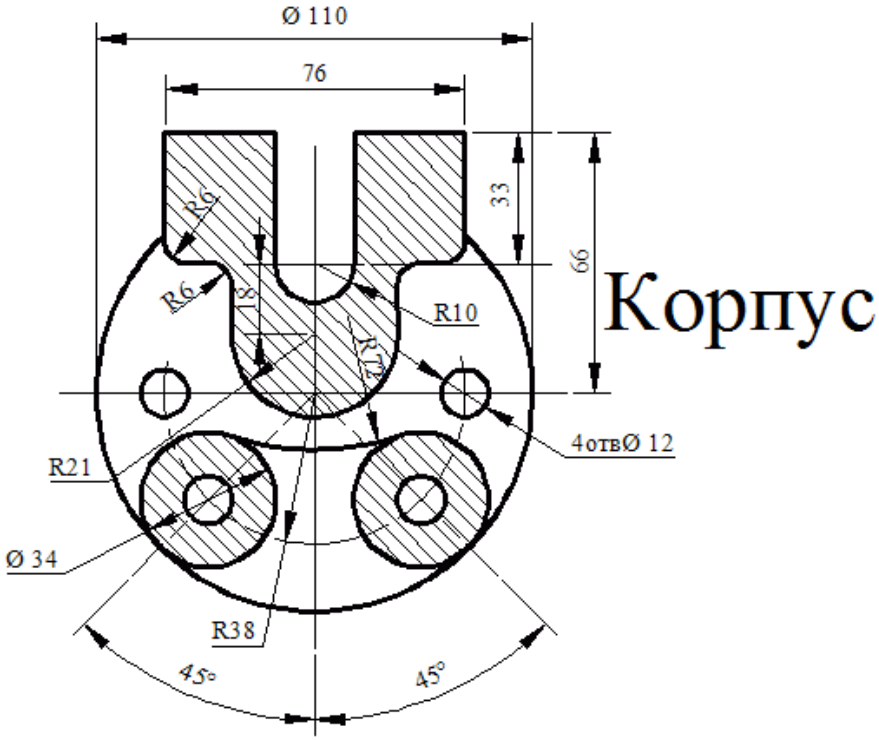

Вариант 18.

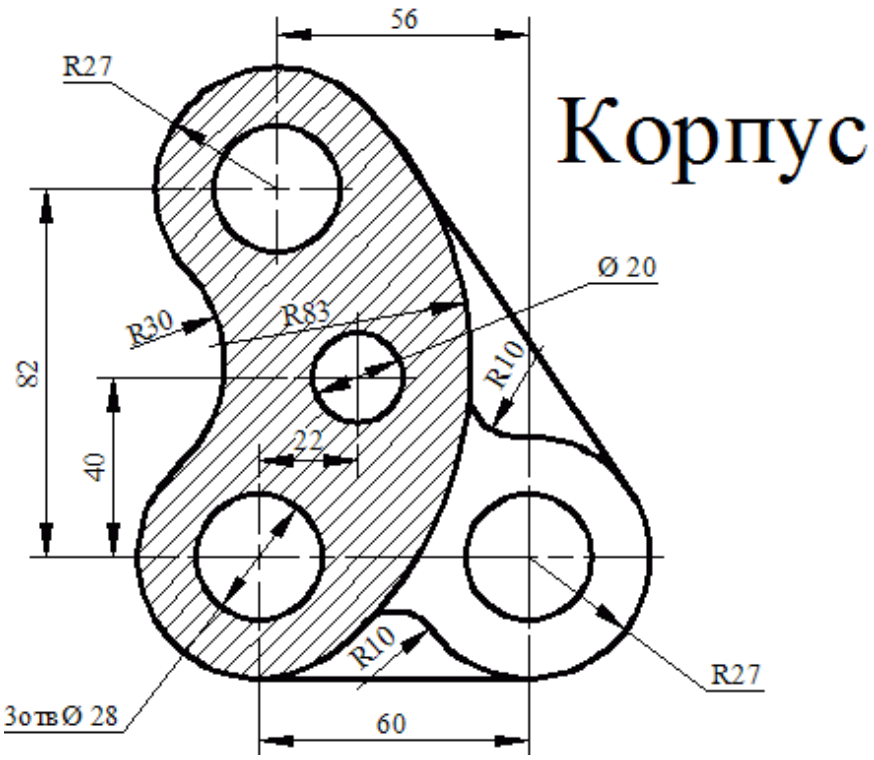

Вариант 19.

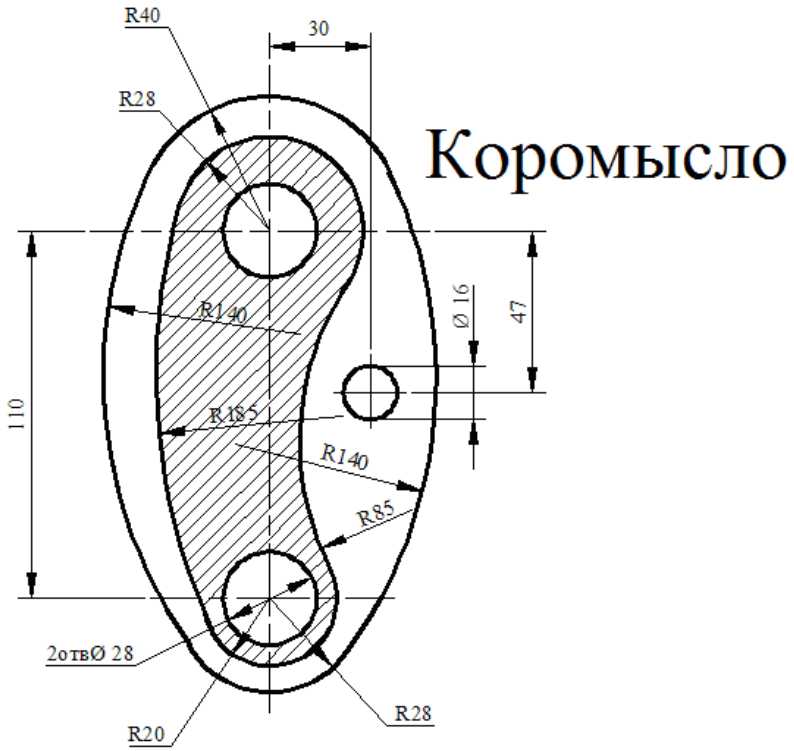

Вариант 20.

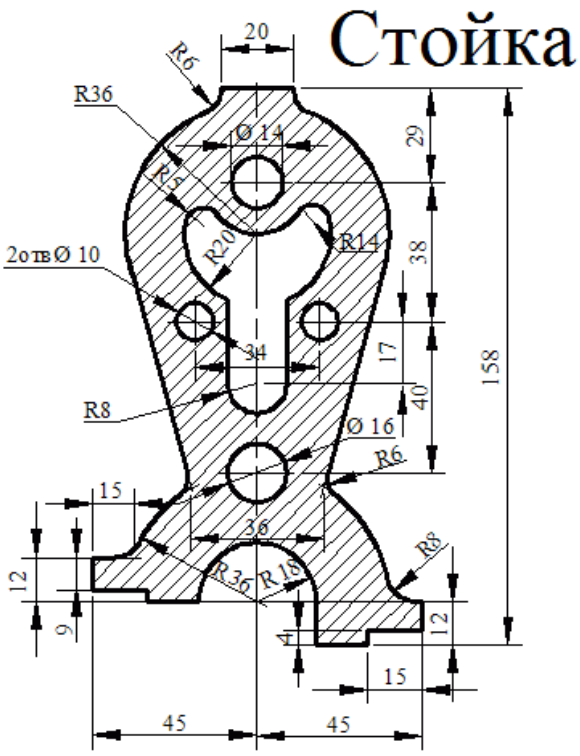

Вариант 21.

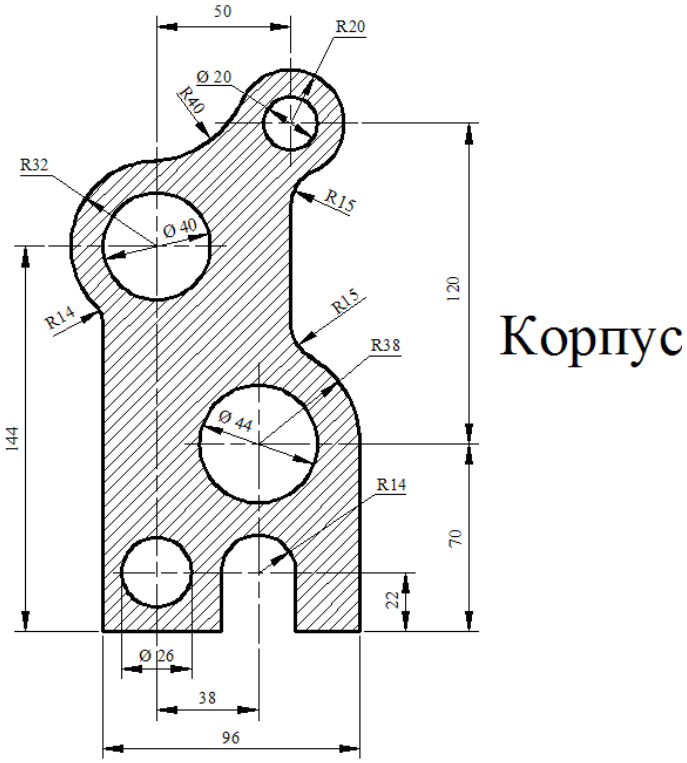

Вариант 22.

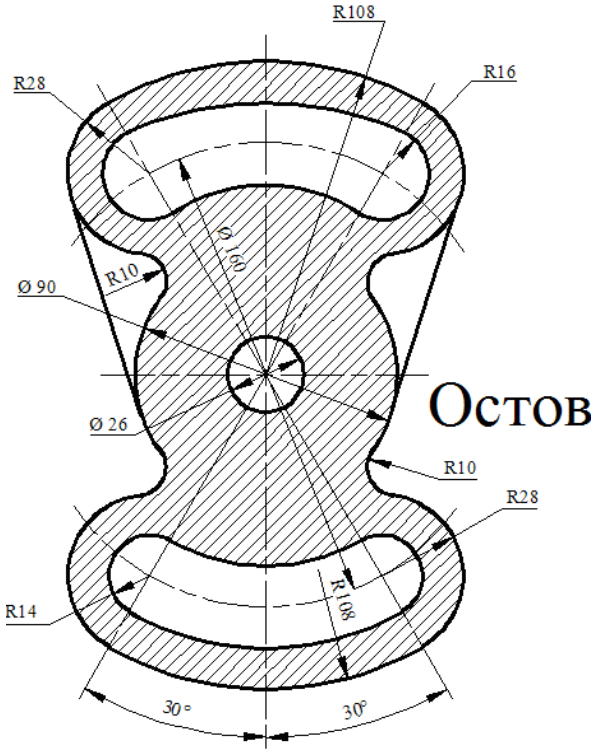

Вариант 23.

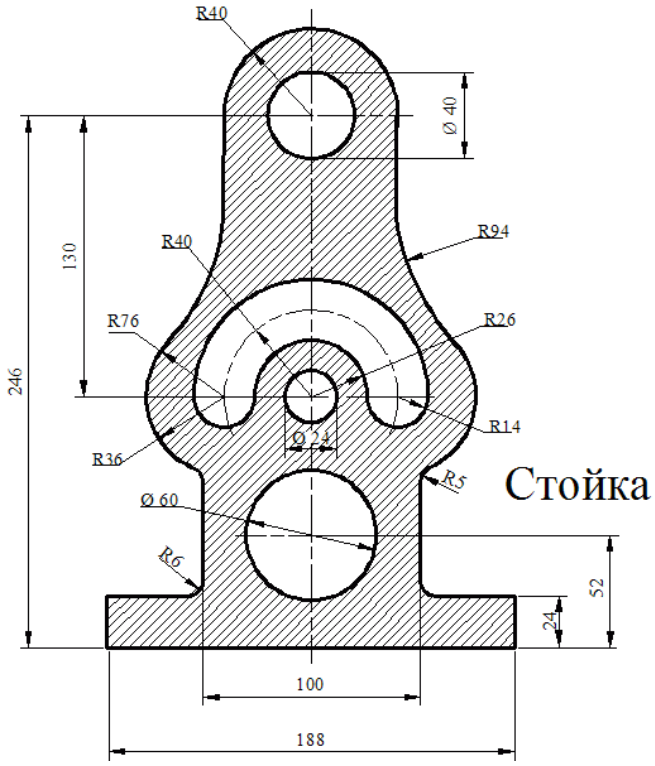

Вариант 24.

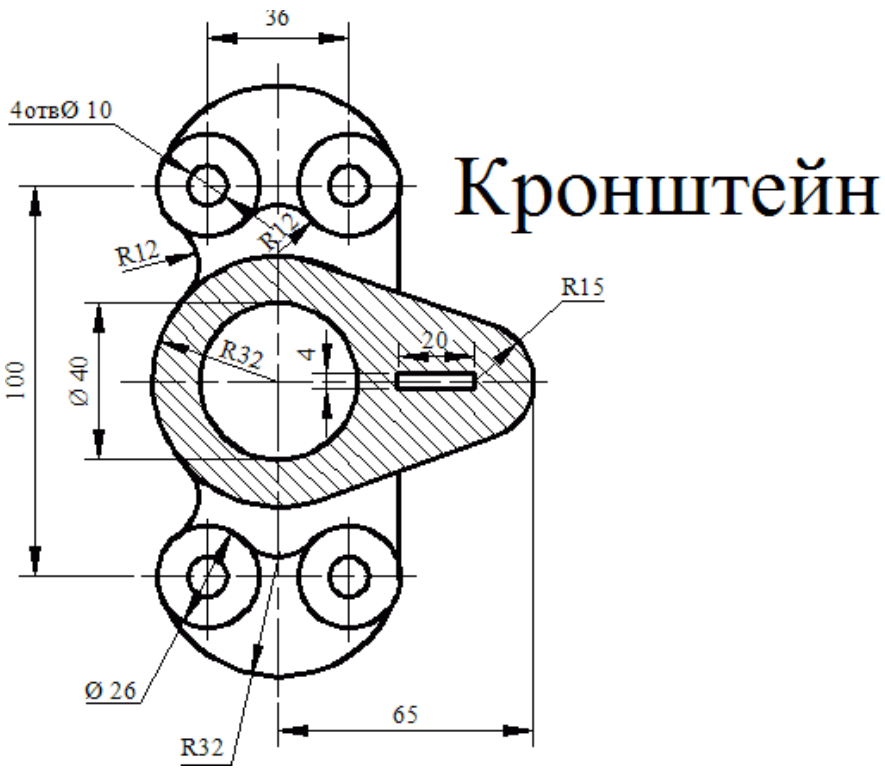

Вариант 25.

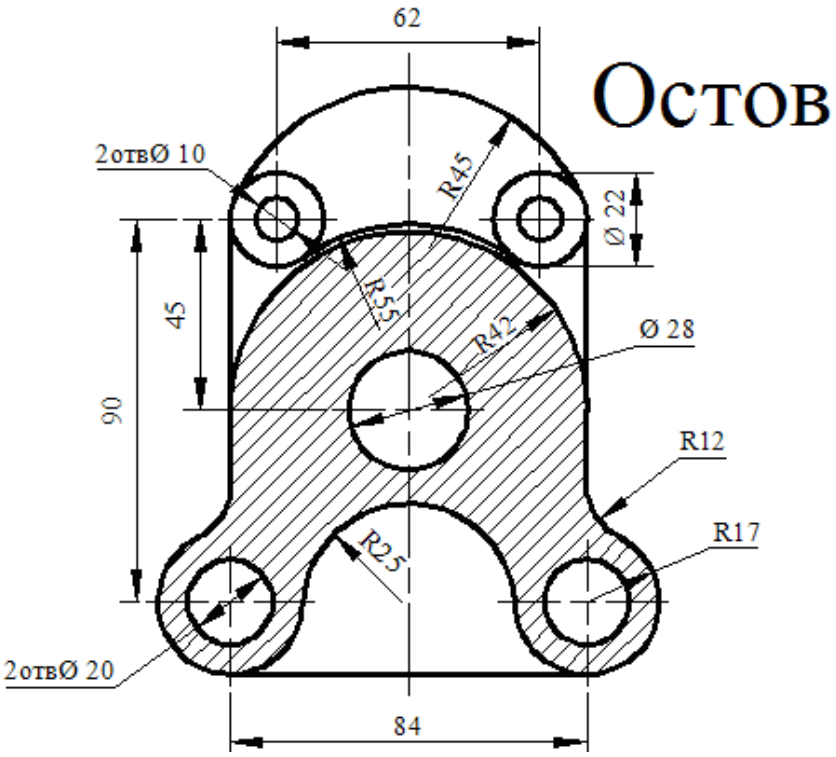

Вариант 26.

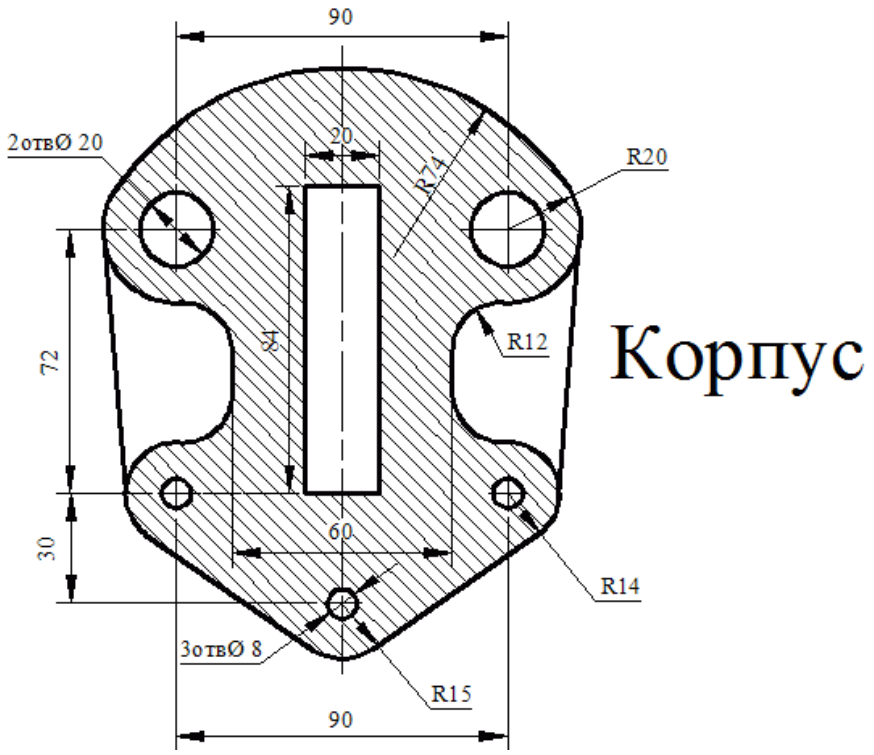

Вариант 27.

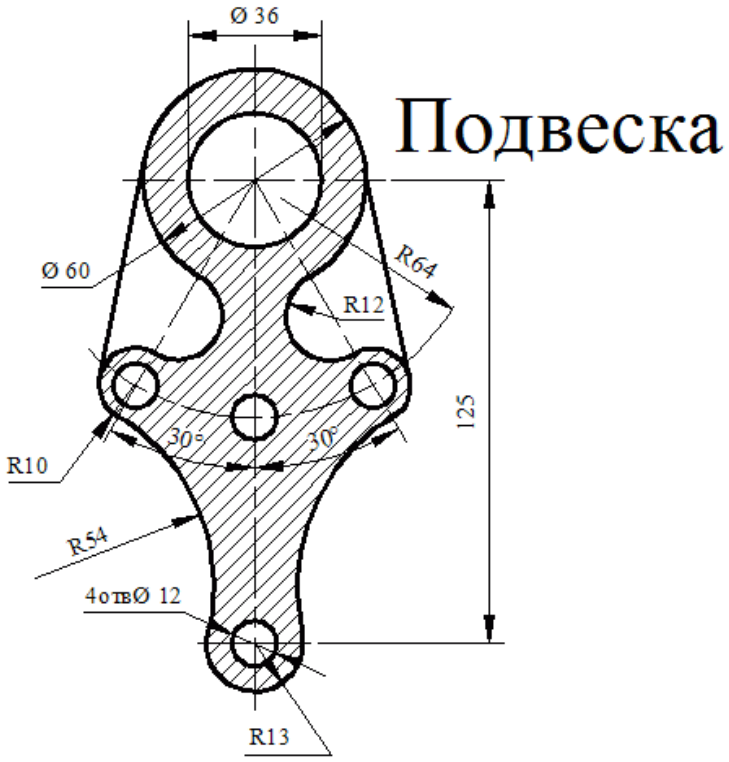

Вариант 28.

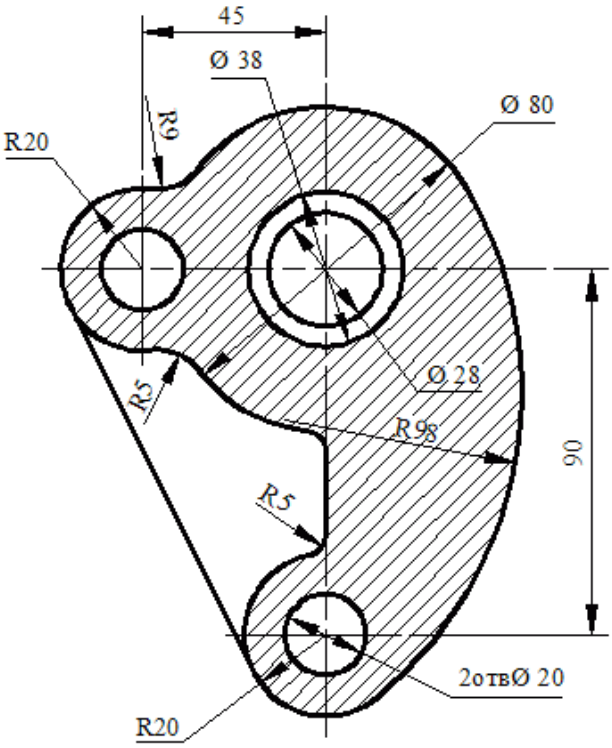

Коромысло

Вариант 29.

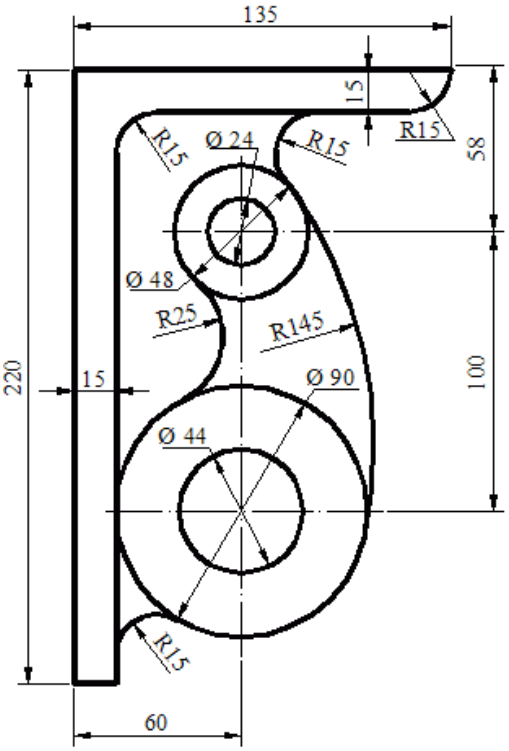

Кронштейн

Вариант 30.

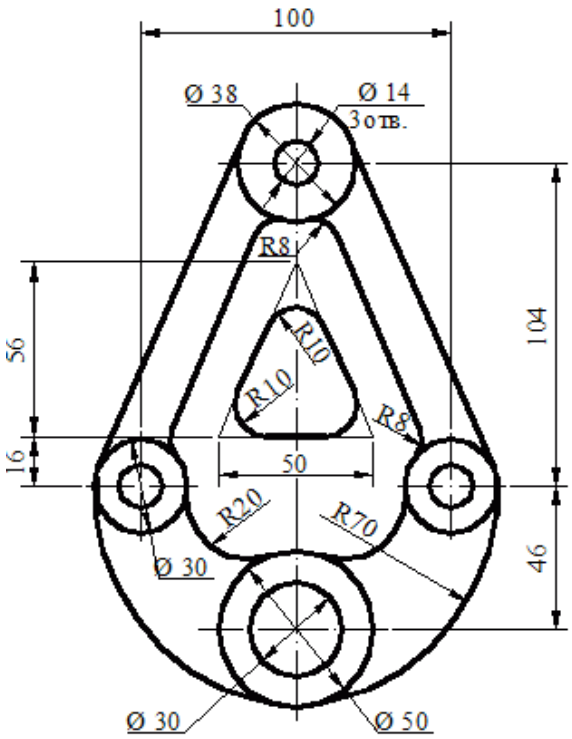

Подвеска

Вариант 31.

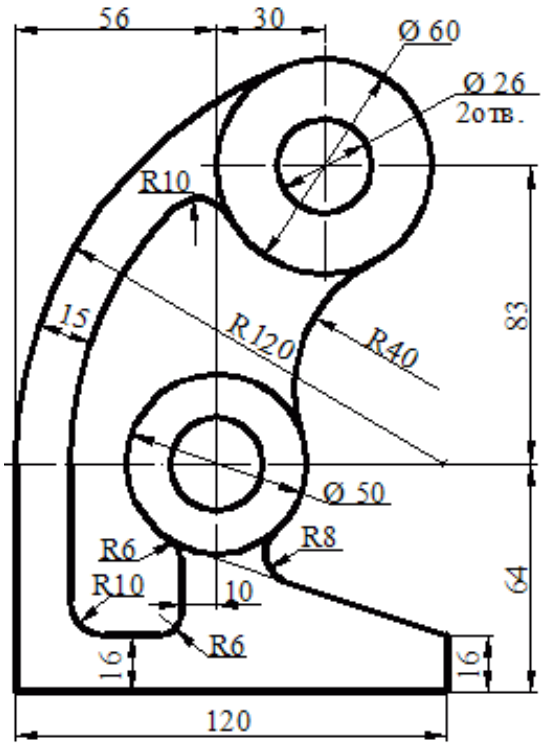

Станина

Вариант 32.

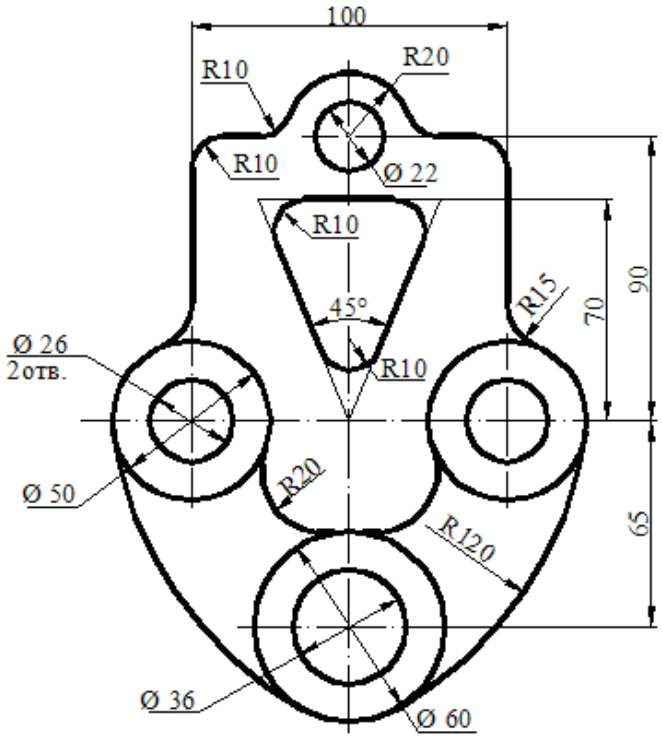

Подвеска

Вариант 33.

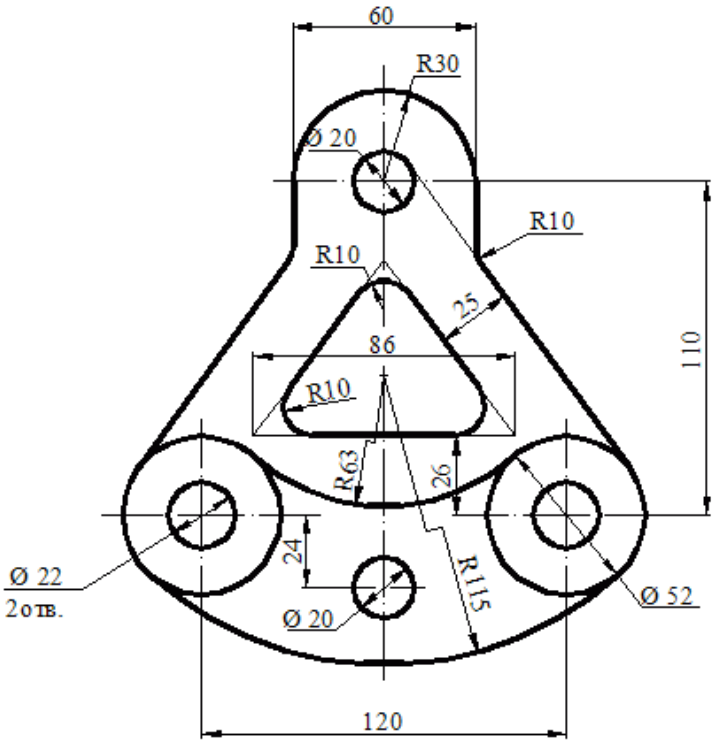

Подвеска

Вариант 34.

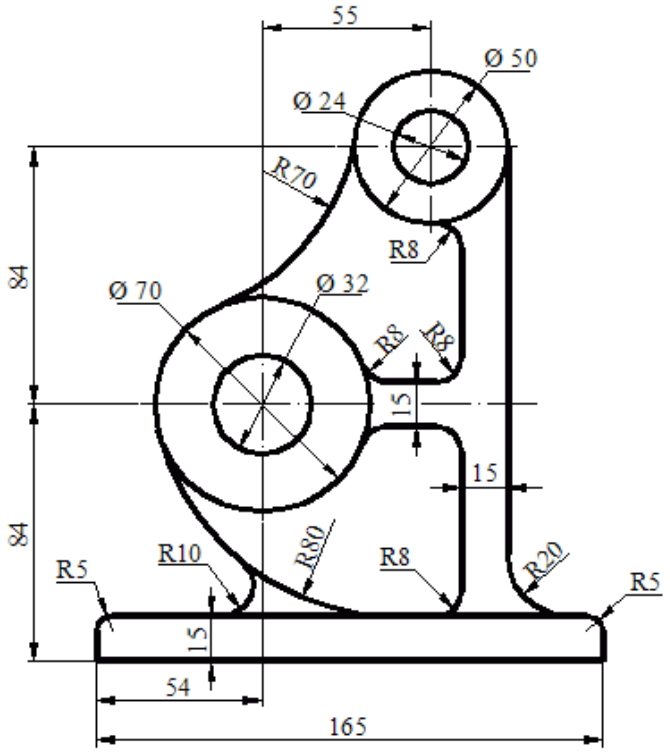

Станина

Вариант 35.

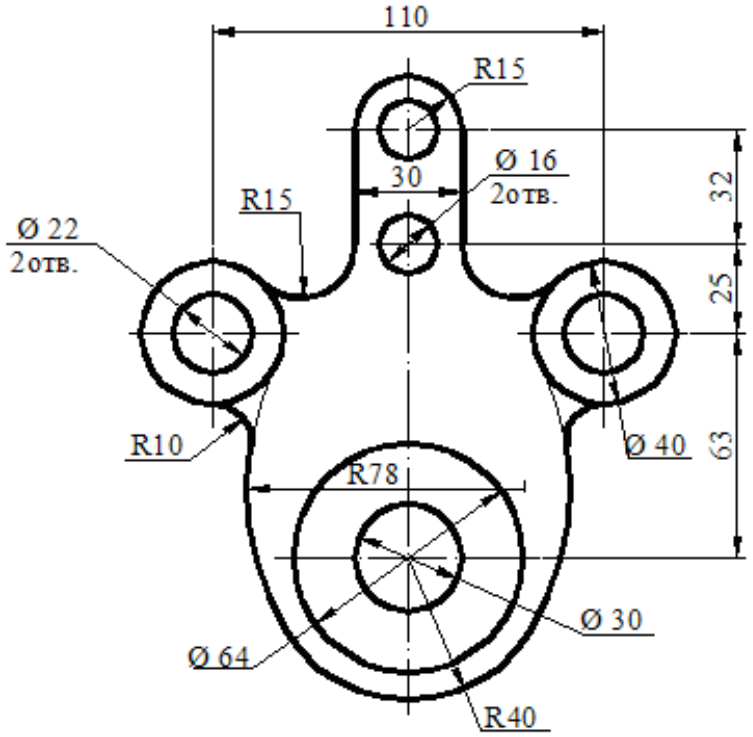

Подвеска

Вариант 36.

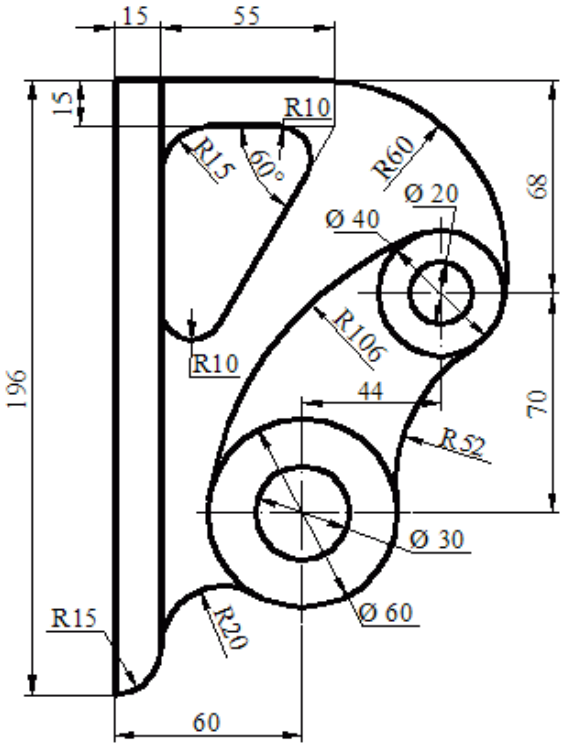

Кронштейн

Вариант 37.

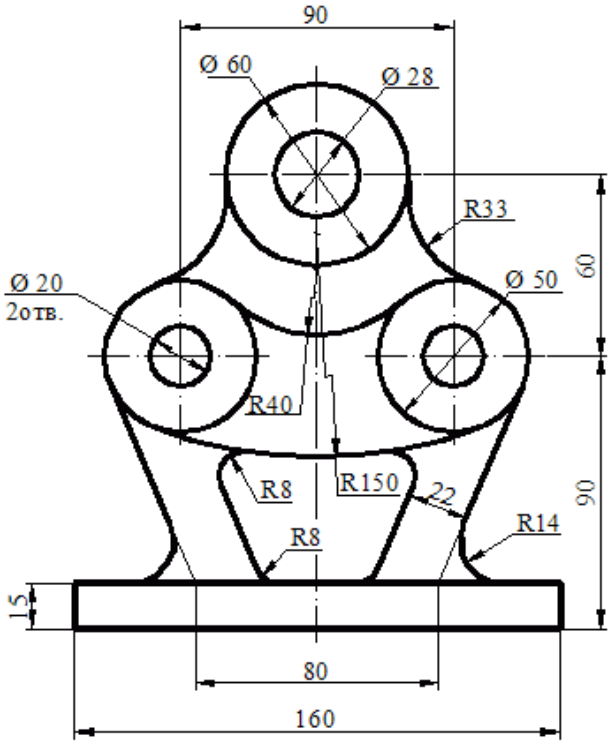

Станина

Вариант 38.

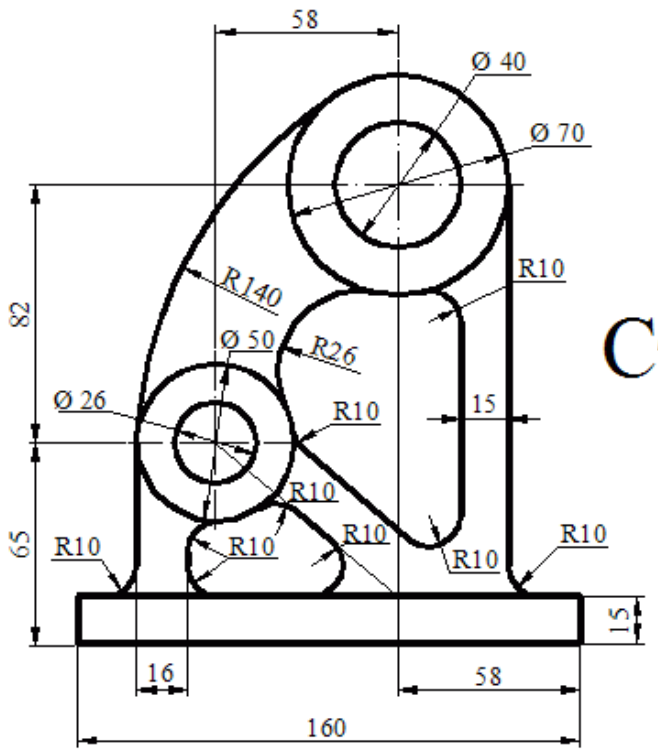

Вариант 39.

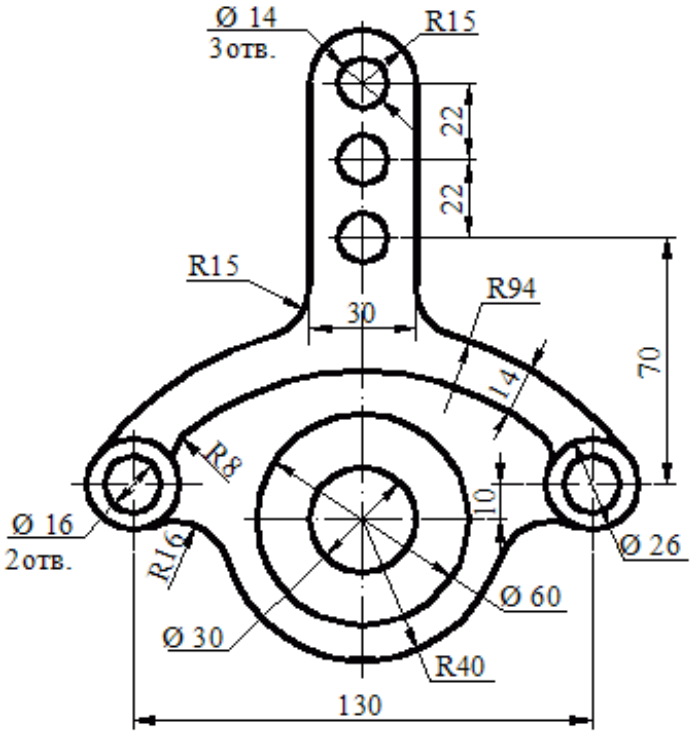

Вариант 40.

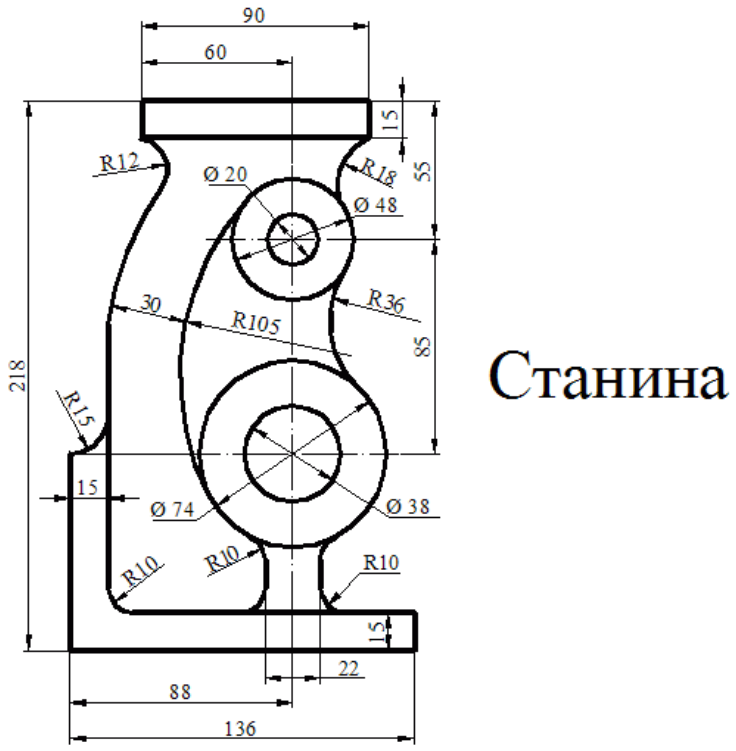

Вариант 41.

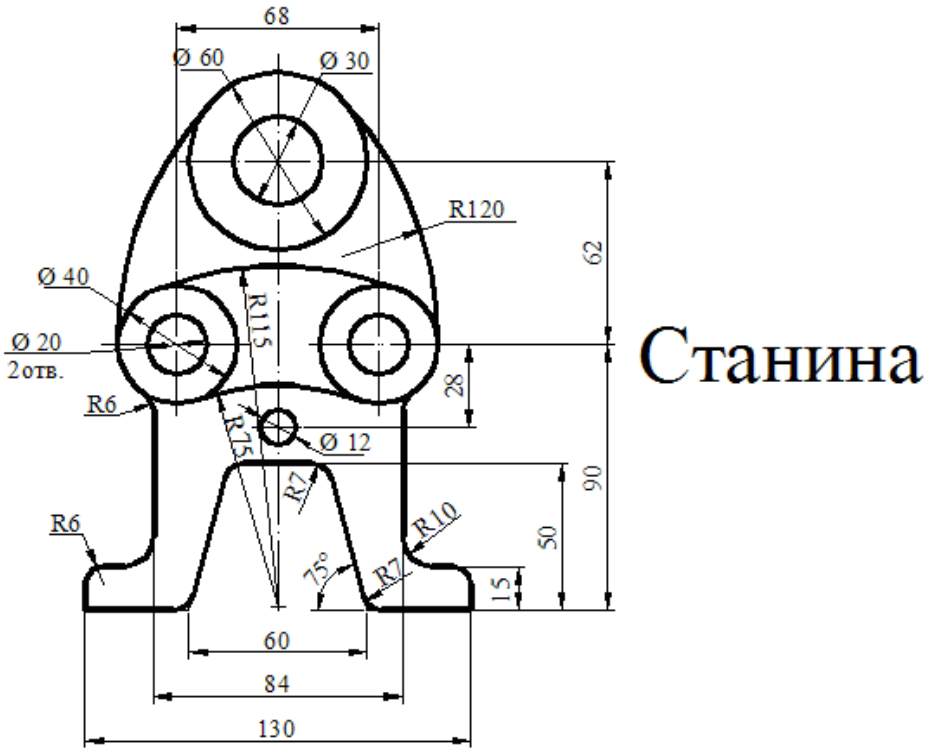

Вариант 42.

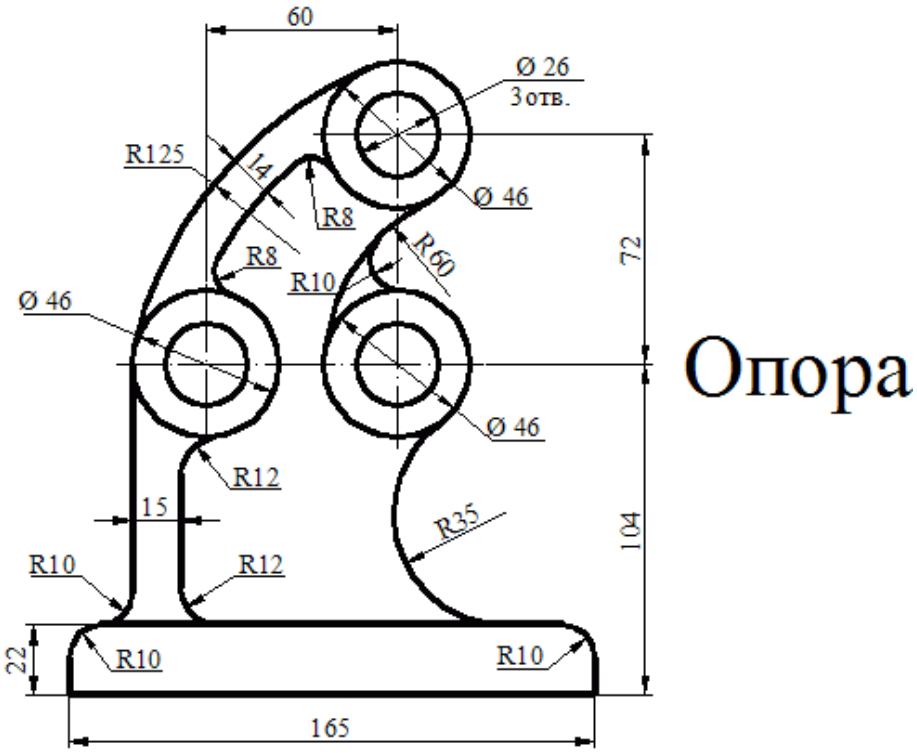

Вариант 43.

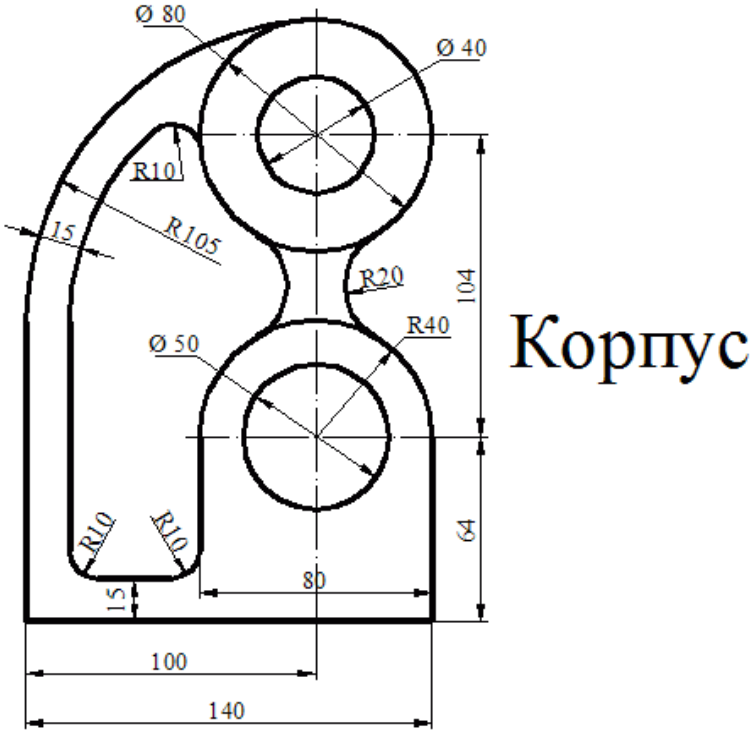

Вариант 44.

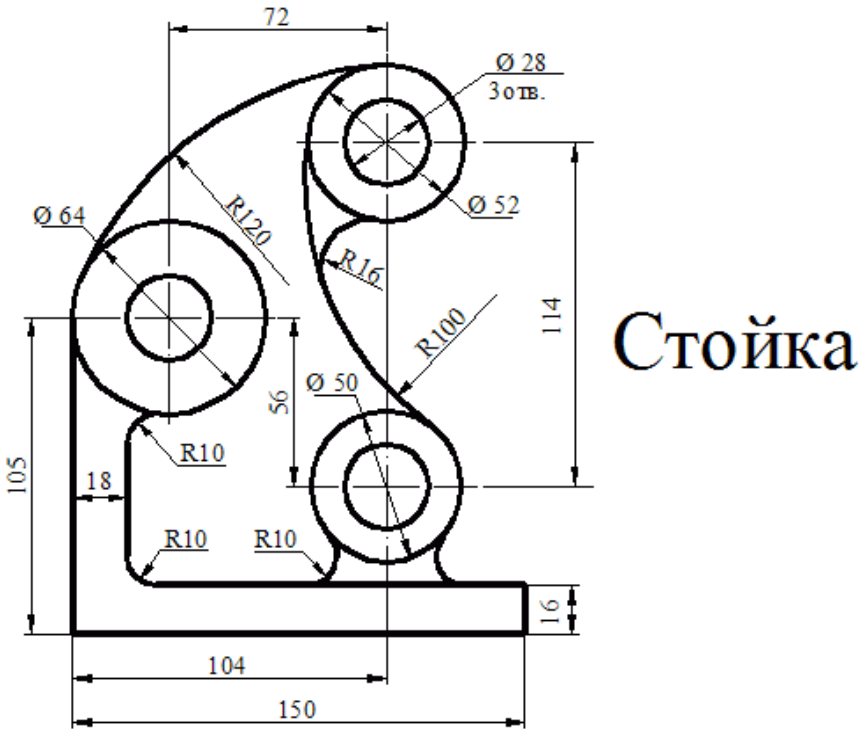

Вариант 45.

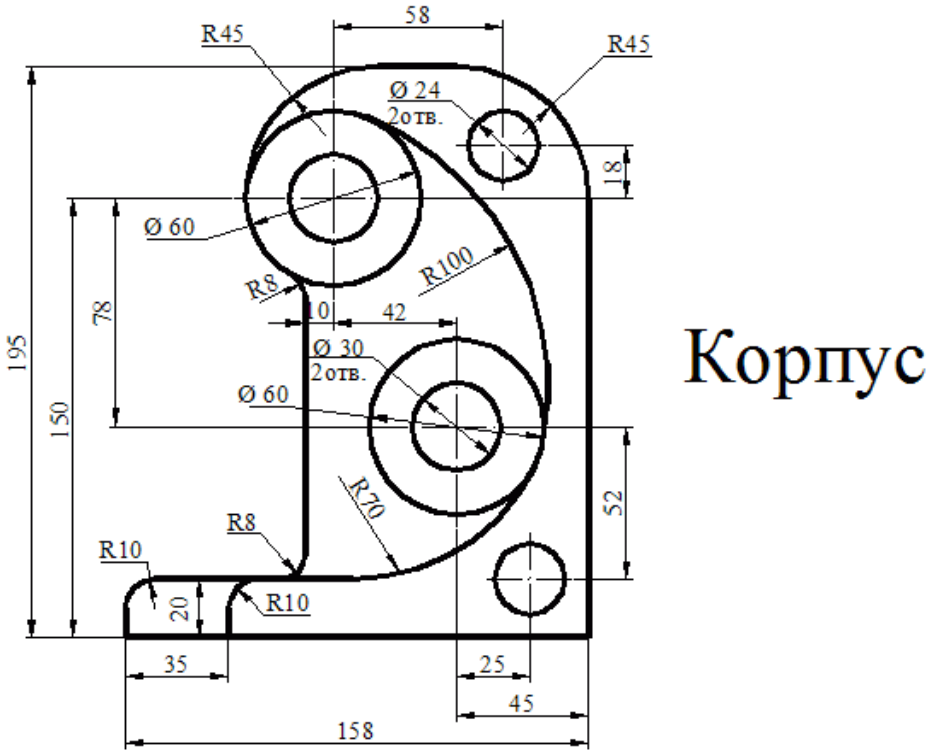

Вариант 46.

СПИСОК ЛИТЕРАТУРЫ

1. Полещук Н. Н. Самоучитель AutoCAD 2014 / Н. Н. Полещук. – СПб.: БХВ-Петербург, 2014. – 464 с.
2. Райтман М. Самоучитель AutoCAD 2014 / М. Райтман. – М.: Эксмо, 2014. – 560 с.
3. Жарков Н.В. AutoCAD 2012 / Н. В. Жарков, Р. Г. Прокди, М. В. Финков. – СПб.: Наука и техника, 2012. – 624 с.
4. Полещук Н. Н. AutoCAD 2010 / Н. Н. Полещук. – СПб.: БХВ-Петербург, 2009. – 800 с.
5. Полещук Н. Н. AutoCAD 2009 / Н. Н. Полещук. – СПб.: БХВ-Петербург, 2009. – 1184 с.
6. Журавлев, А. С. AutoCAD для конструкторов. Стандарты ЕСКД в AutoCAD 2009/2010/2011. Практические советы конструктора (+CD-ROM) / А. С. Журавлев. – СПб.: Наука и техника, 2010. – 384 с.

СОДЕРЖАНИЕ

ВВЕДЕНИЕ 3

1 ОБЩИЕ НАСТРОЙКИ 4

1.1 Настройка интерфейса программы AutoCAD 4

1.2 Настройка объектной привязки 5

1.3 Создание слоев 5

2 ПРИМЕР ВЫПОЛНЕНИЯ ЛАБОРАТОРНОЙ РАБОТЫ 7

3 ВАРИАНТЫ ЗАДАНИЙ НА ЛАБОРАТОРНЫЕ РАБОТЫ 19

СПИСОК ЛИТЕРАТУРЫ 42

КОМПЬЮТЕРНОЕ МОДЕЛИРОВАНИЕ

Методические указания
и задания к лабораторным работам

Составитель:

Долженко Екатерина Николаевна

Формат 60 × 84 $^{1}/_{16}$

Типография Кубанского государственного аграрного университета.
350044, г. Краснодар, ул. Калинина, 13